6 Transportprozesse / Wärmetransport

6 Wärmeübertragung

6.1 Wärmeleitung

6.2 Konvektion

6.3 Wärmestrahlung

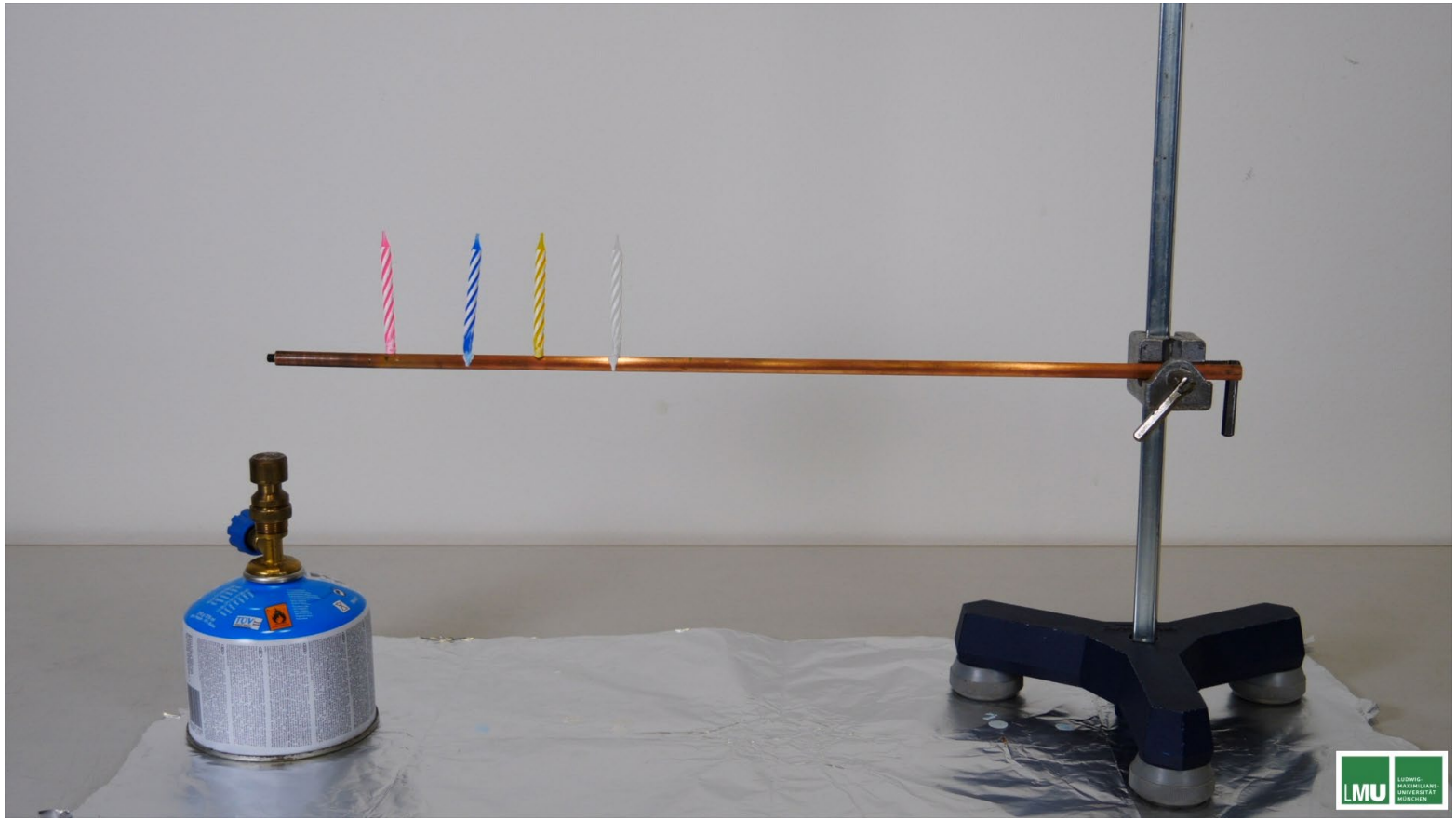

Link zum Experiment:

https://www.didaktikonline.physik.uni-muenchen.de/EP2_W_Video/6-1-1Abschmelzen-Kerzen-1.m4v

6 Wärmeübertragung
6.1 Wärmeleitung

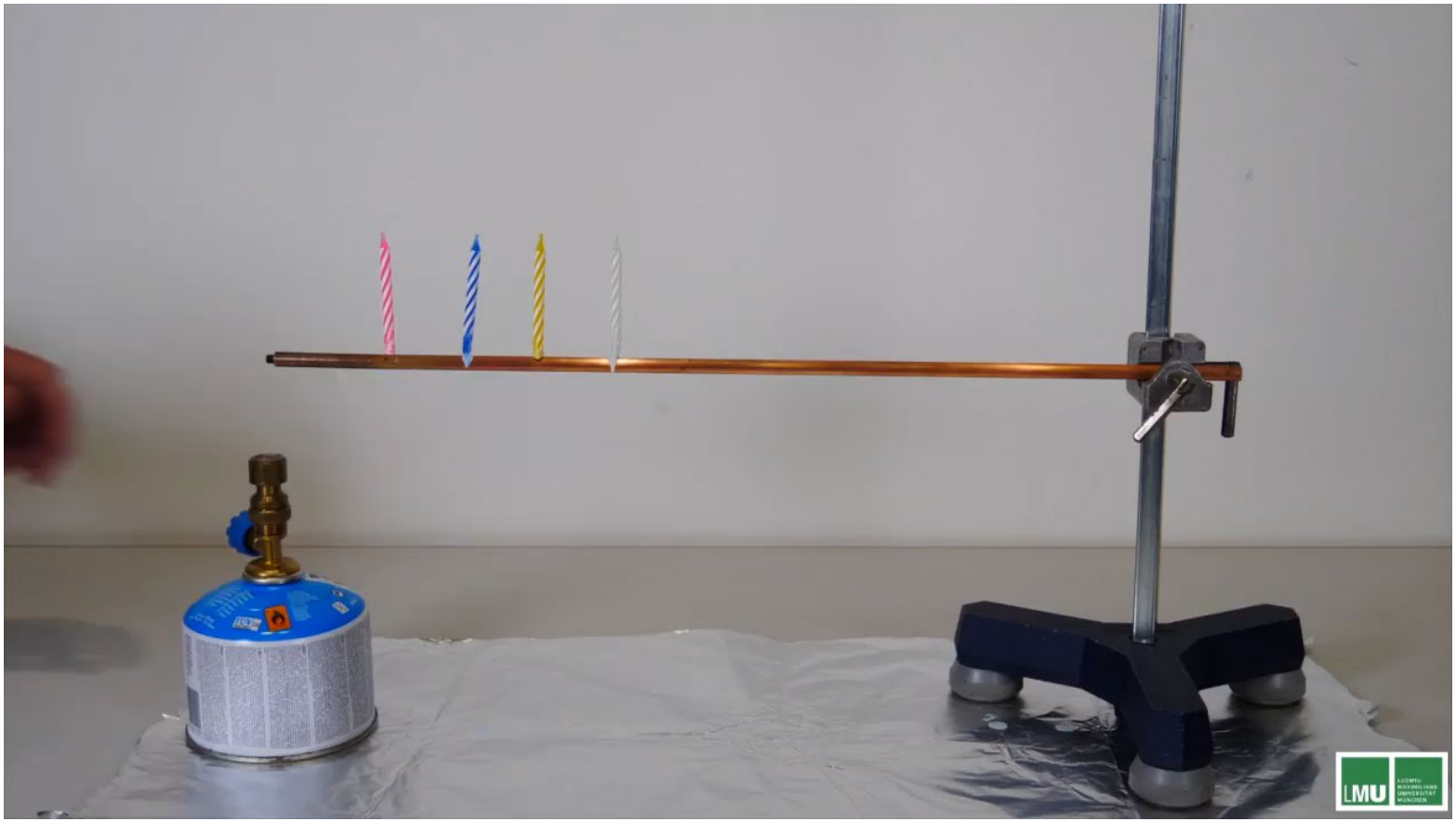

Wärmestrom

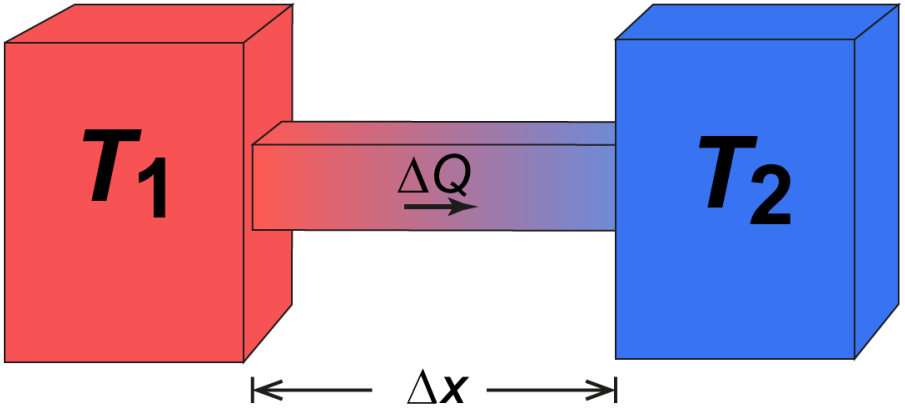

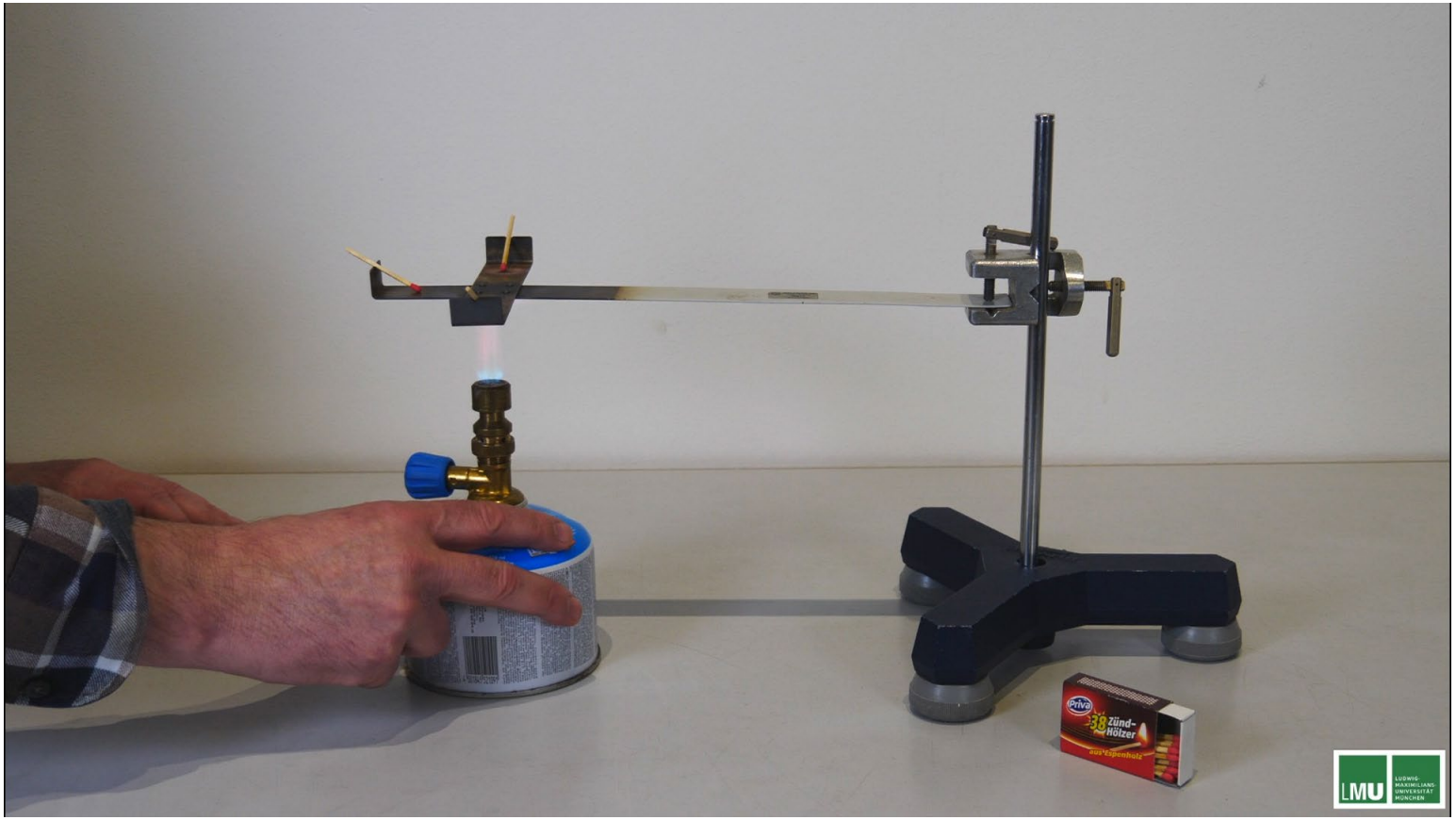

Link zum Experiment:

https://www.didaktikonline.physik.uni-muenchen.de/EP2_W_Video/6-1-2Waermeleitung Zuendhoelzer-Kurz-1.m4v

6 Wärmeübertragung
6.1 Wärmeleitung

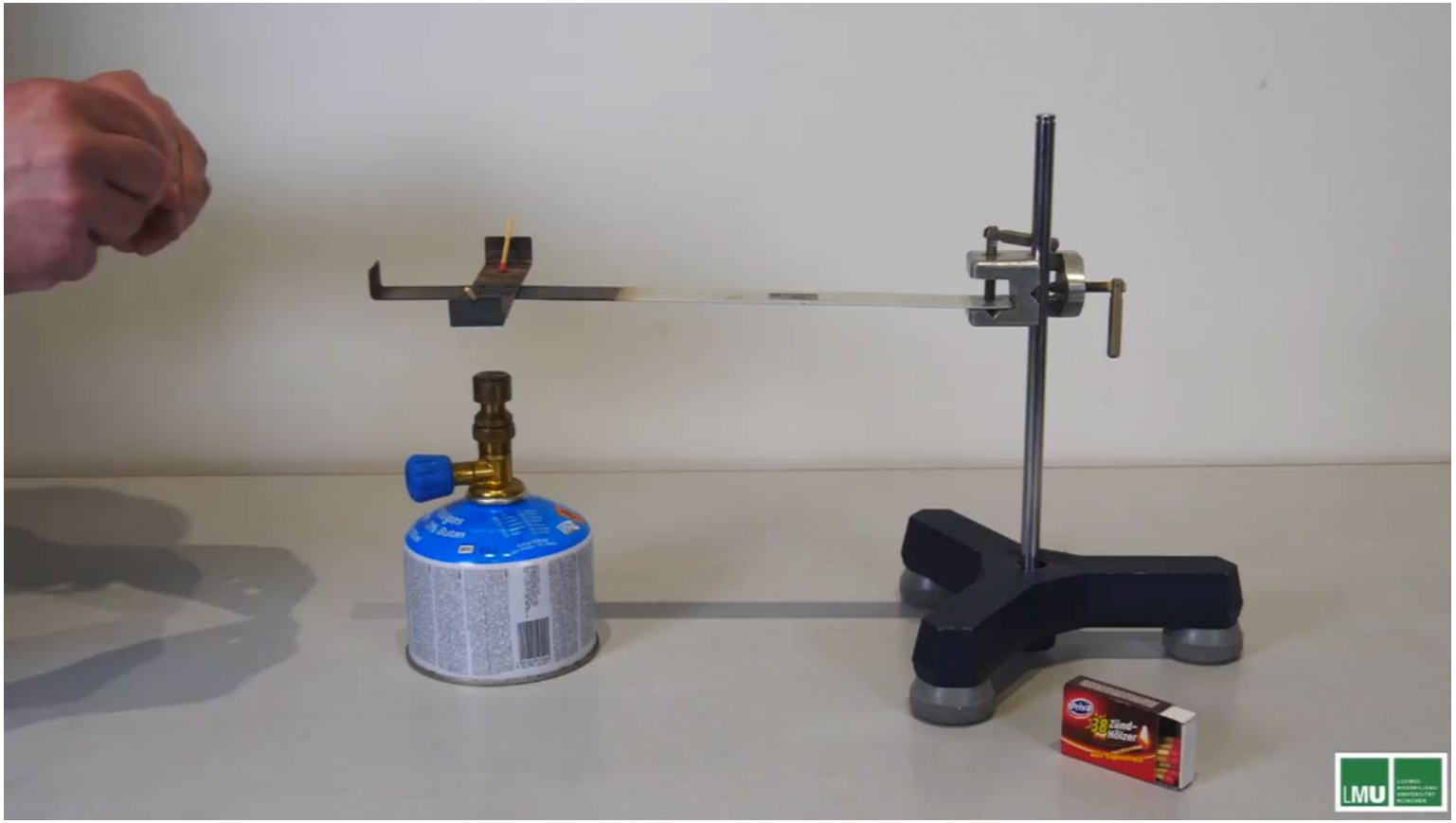

n $\frac{W}{m \cdot K}$
0,600
0,086
0,026
0,015
0,031

Wärmeleitung

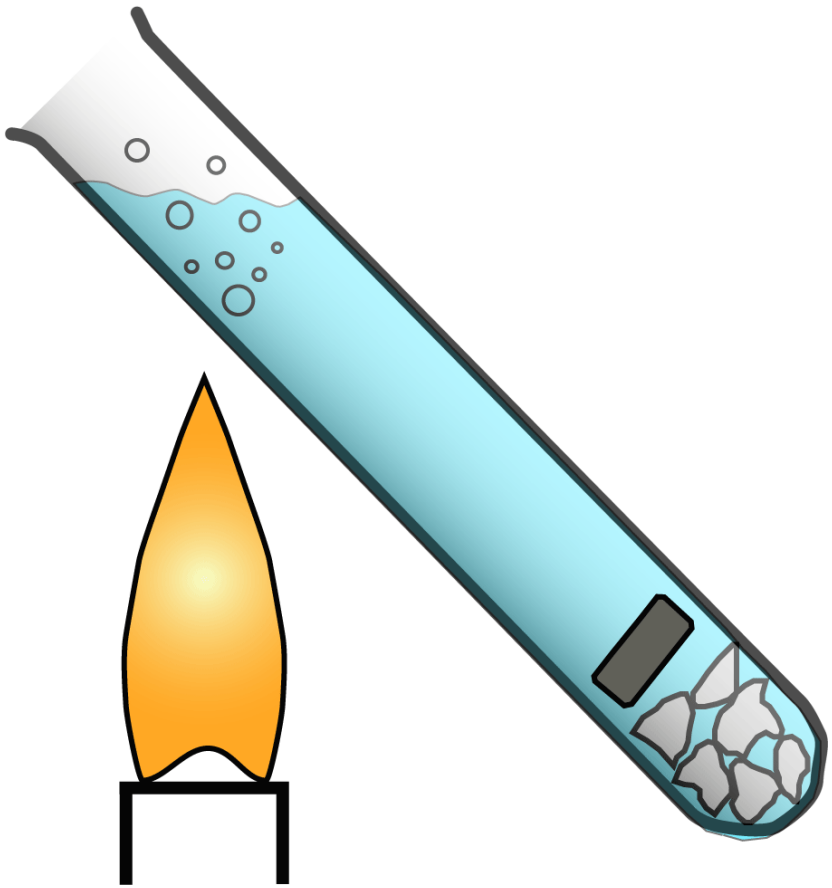

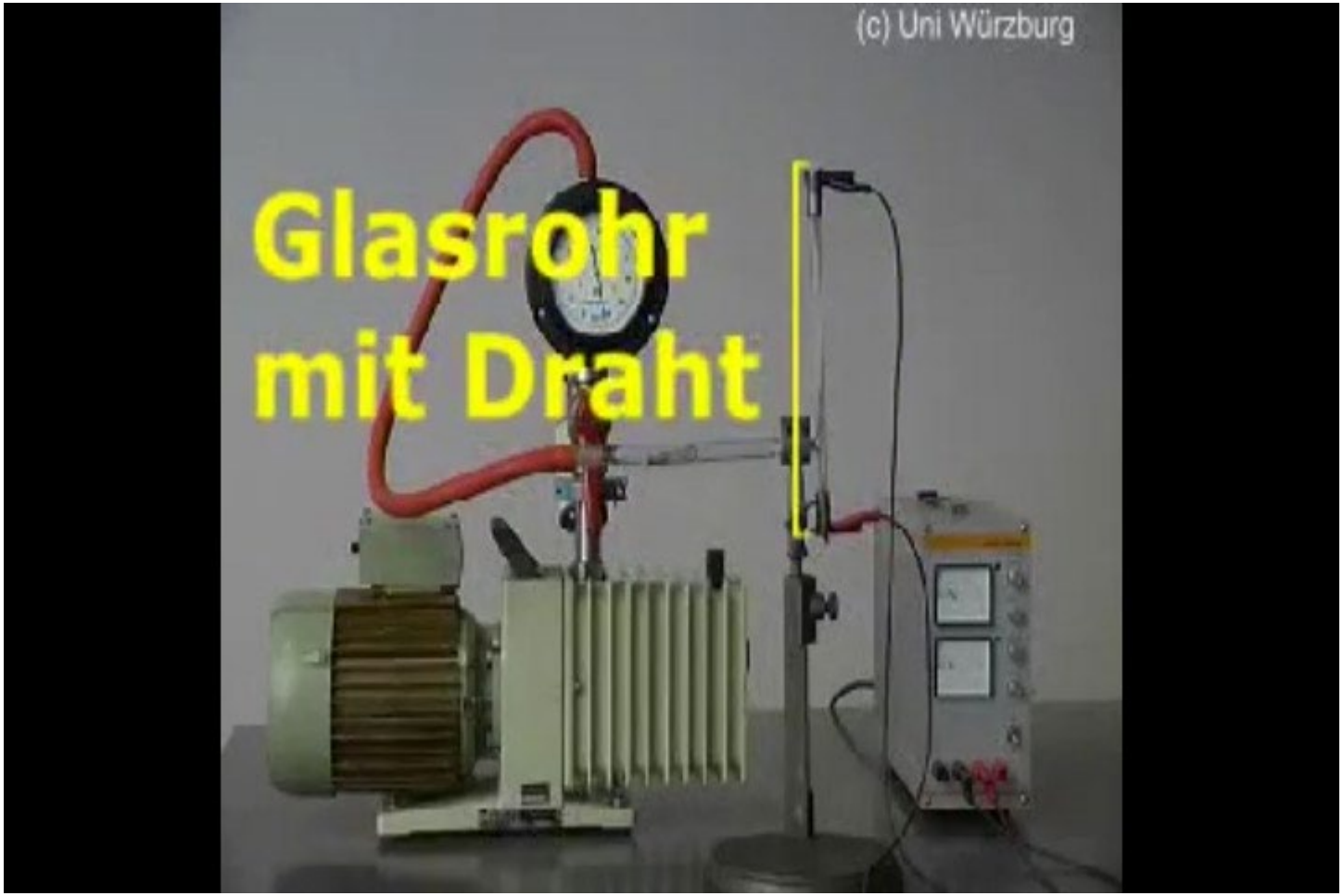

Link zum Experiment:

https://www.didaktikonline.physik.uni-muenchen.de/EP2_W_Video/6-1-3T03leitwasser-1.m4v

Link zum Experiment:

https://www.didaktikonline.physik.uni-muenchen.de/EP2_W_Video/6-1-4T01leitvak-1.m4v

6 Wärmeübertragung
6.1 Wärmeleitung

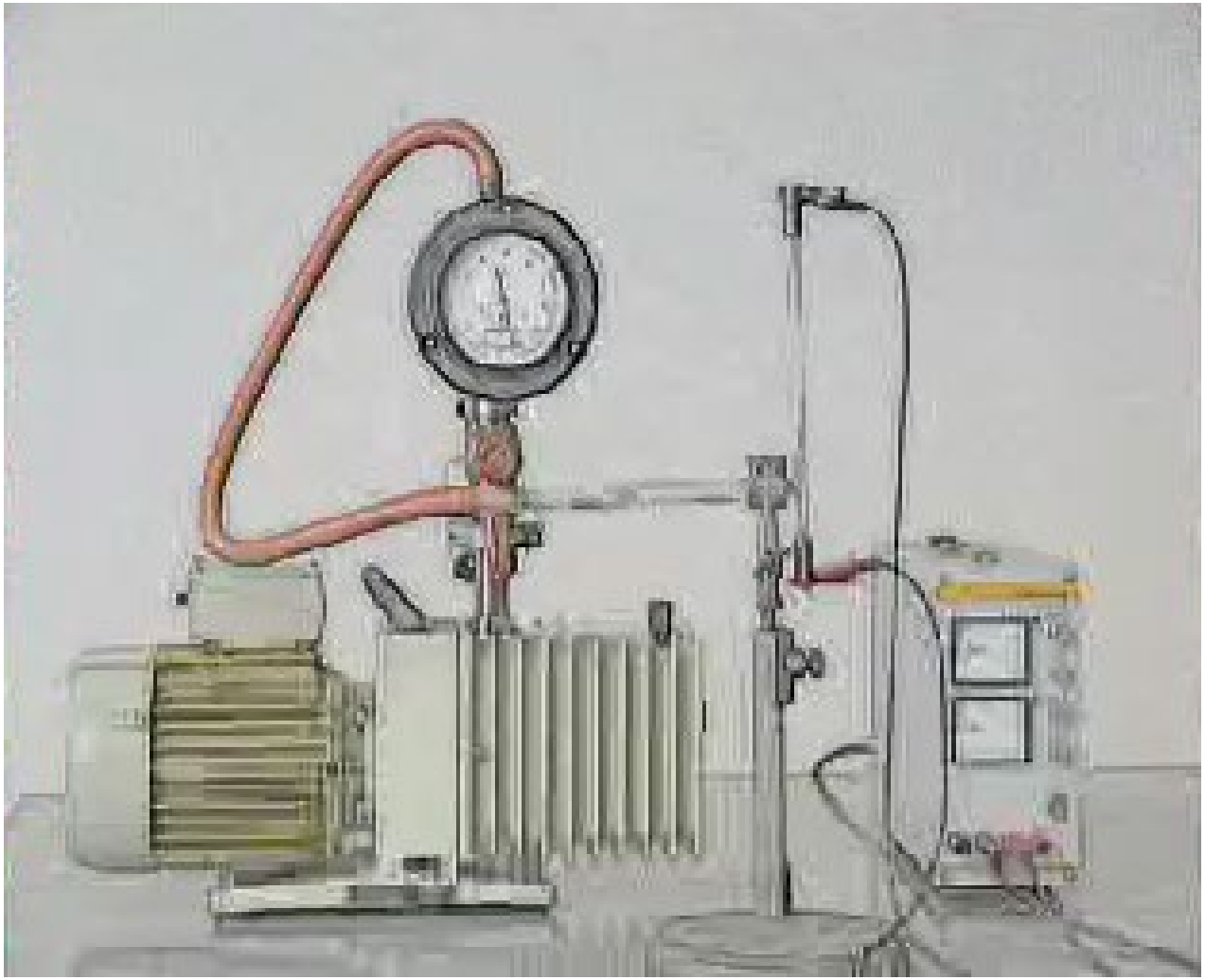

Wärmewiderstände – Analogie zur elektrischen Strömen

E-Lehre: $U = R \cdot I$; $I = \frac{U}{R}$;

Wärmelehre:

Wärmewiderstände

- **in Reihenschaltung**

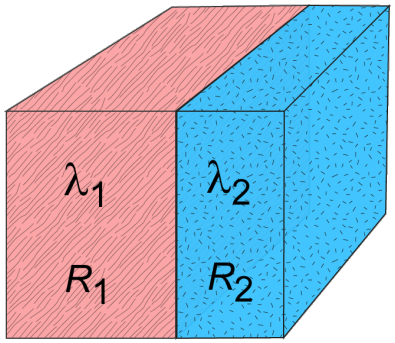

- **in Parallelschaltung**

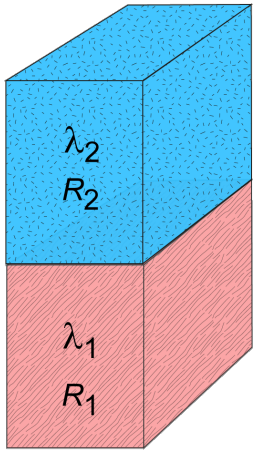

Leidenfrost'sches Phänomen

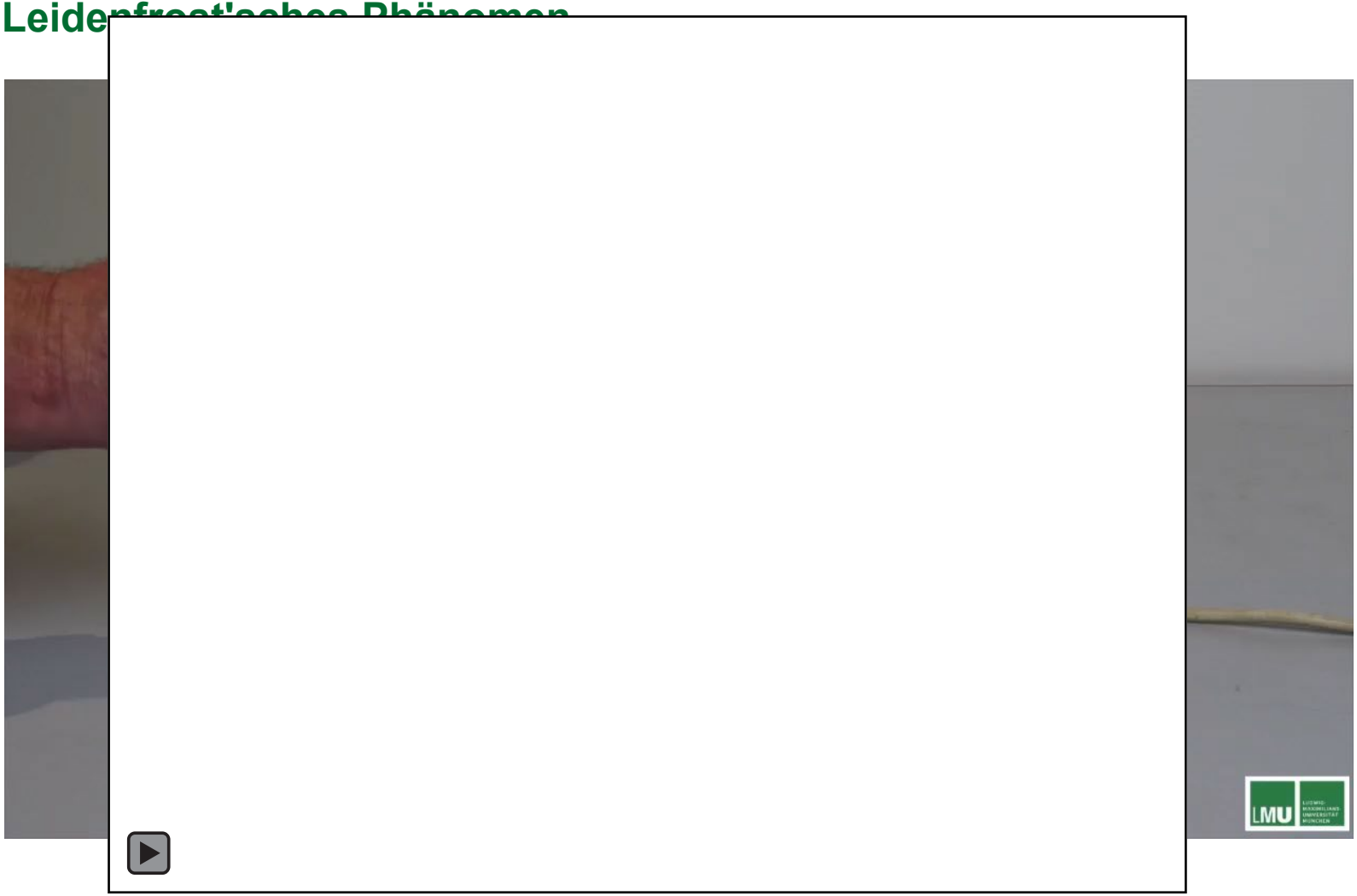

Leidenfrost'sches Phänomen

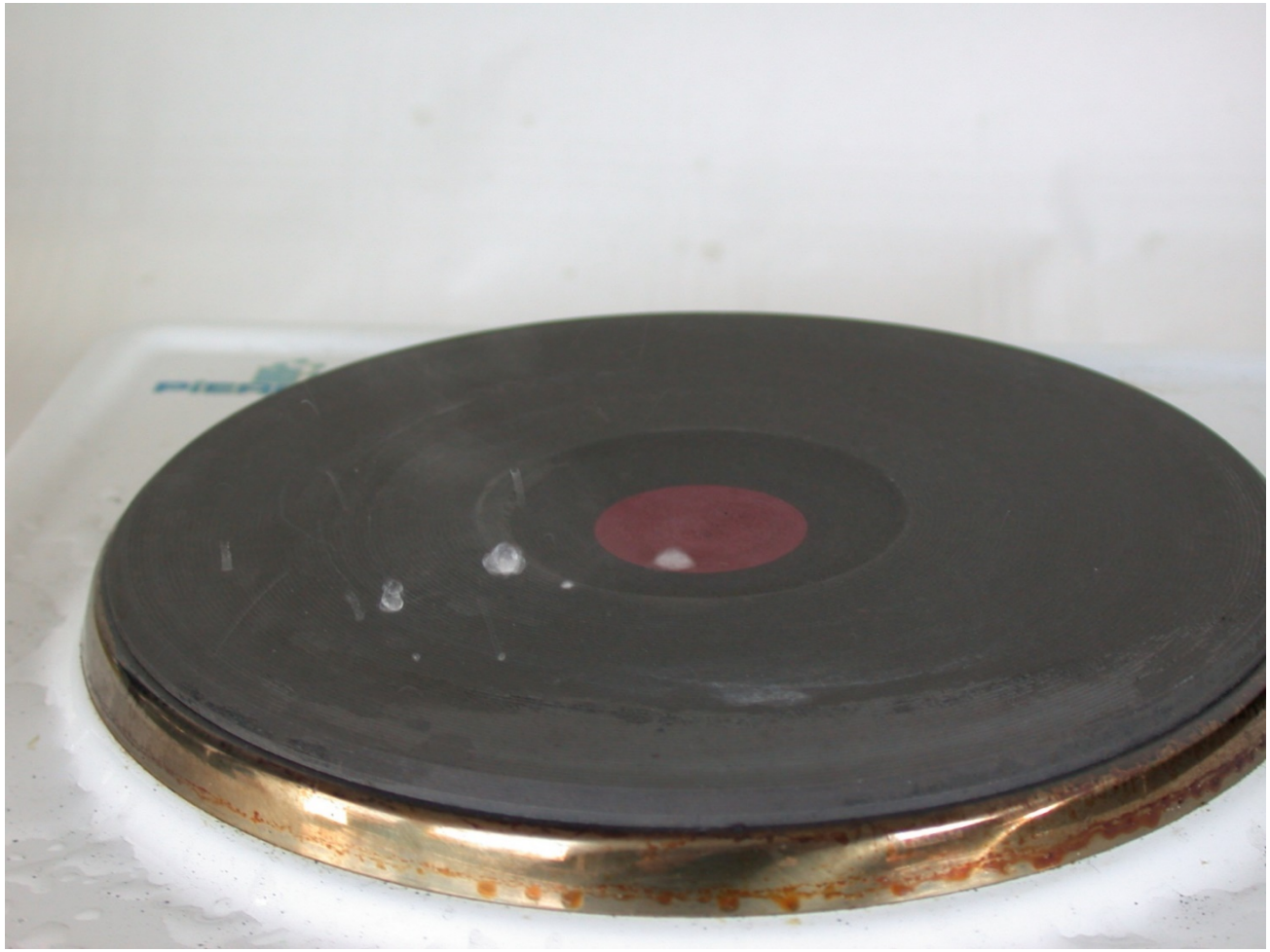

Link zum Experiment:

https://www.didaktikonline.physik.uni-muenchen.de/EP2_W_Video/6-1-5Leidenfrost-1-1.m4v

Wärmeleitung

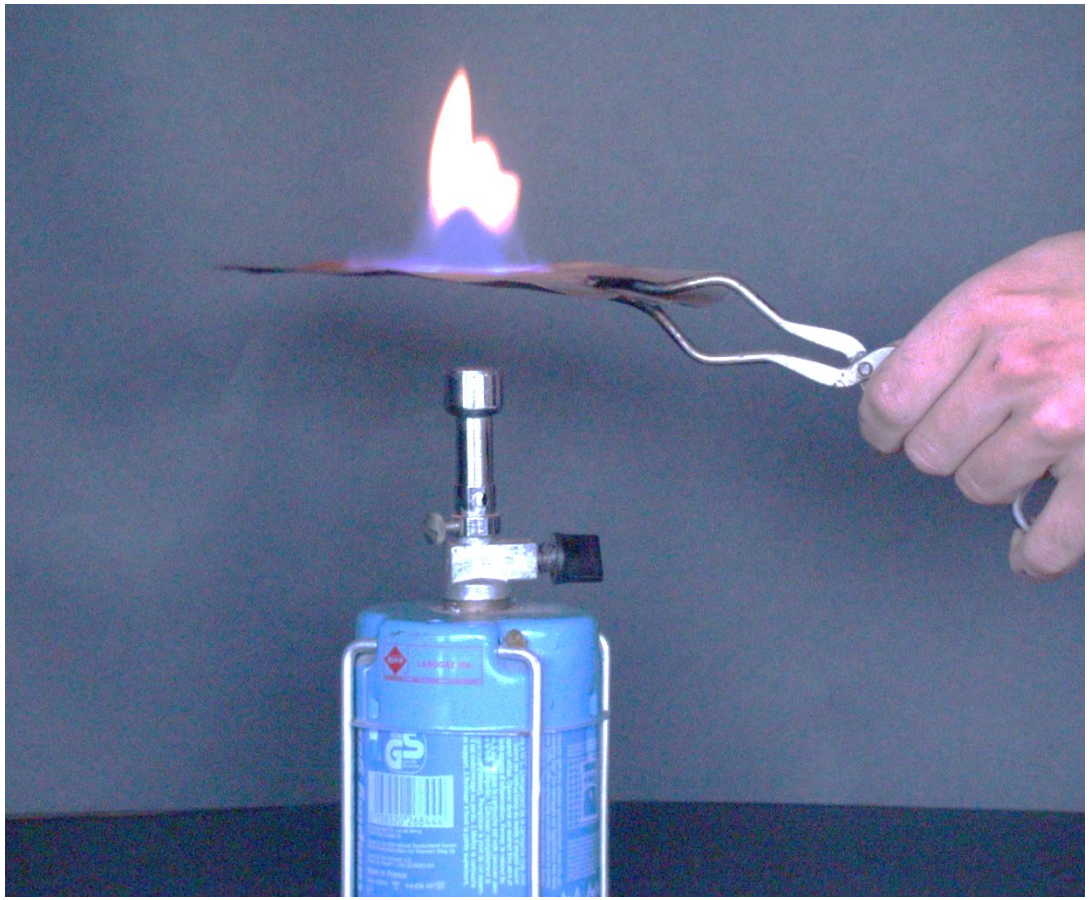

Wärmeleitung

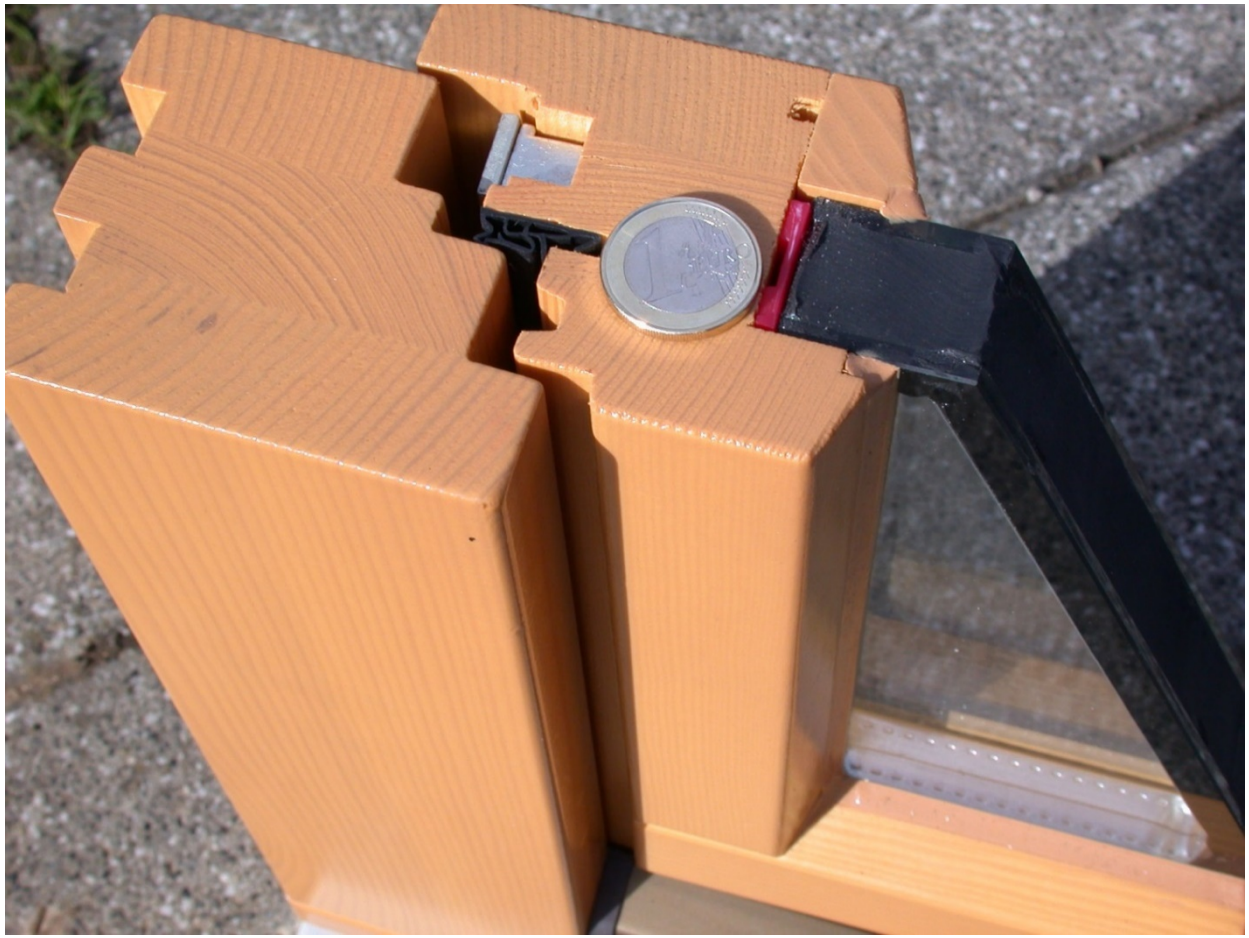

Wärmeleitung

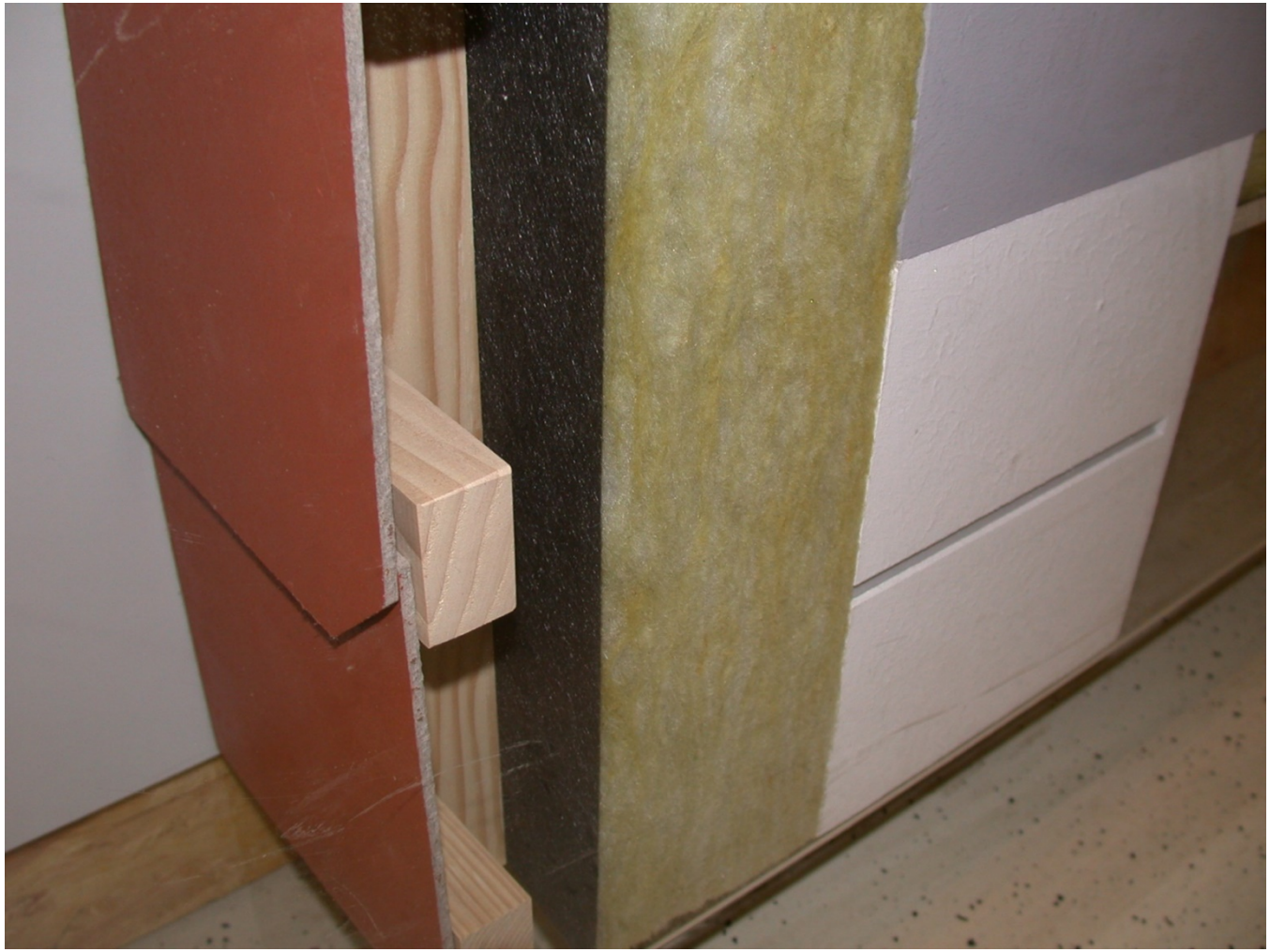

Wärmeleitung

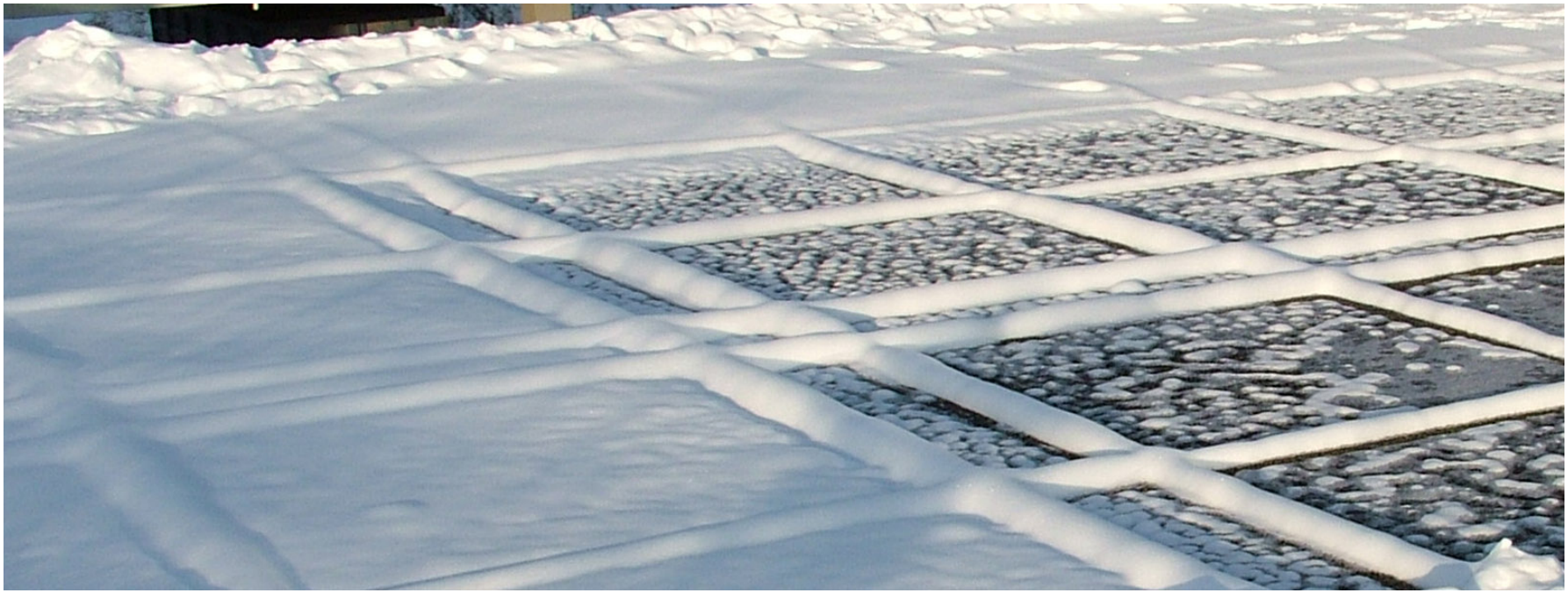

Konvektion

am Kühlturm KKW Neckarwestheim

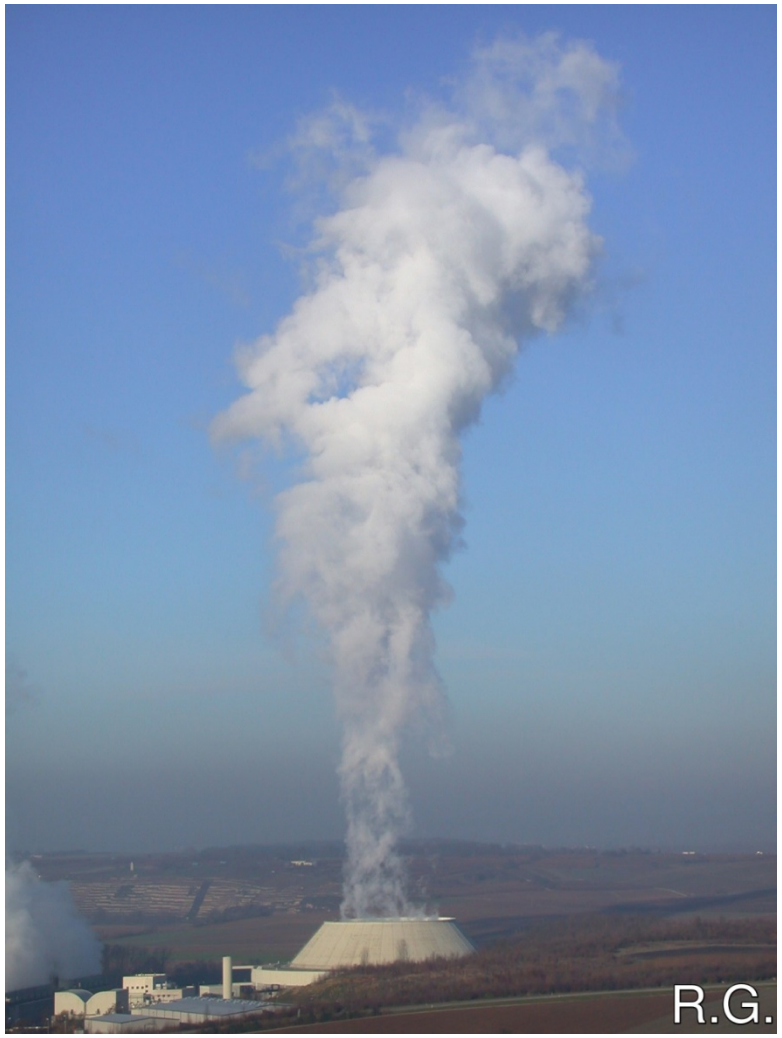

Link zum Experiment:

https://www.didaktikonline.physik.uni-muenchen.de/EP2_W_Video/6-2-Kuehlturm 3Kurz-1.m4v

Konvektion

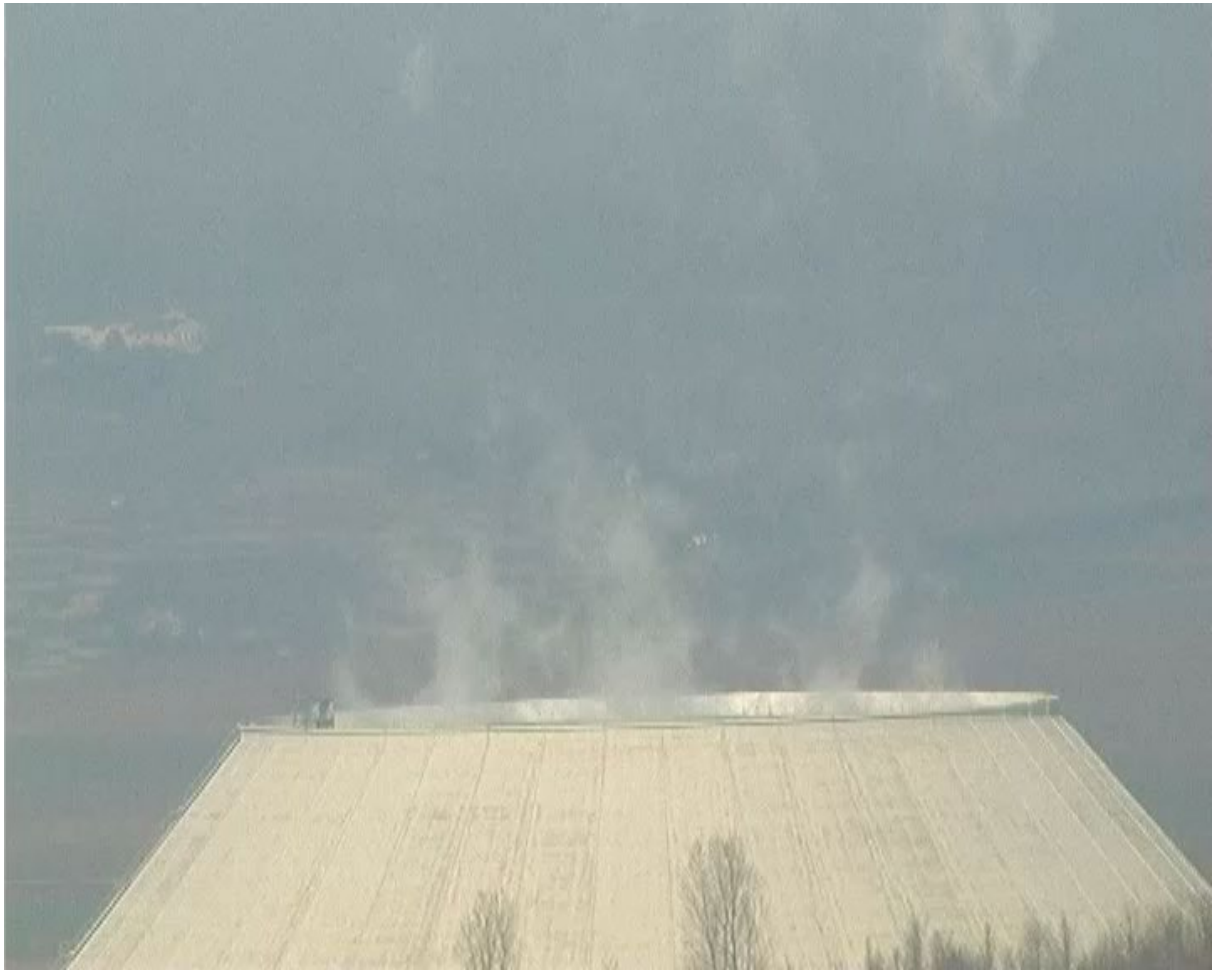

Konvektion

am Kühlturm KKW Neckarwestheim

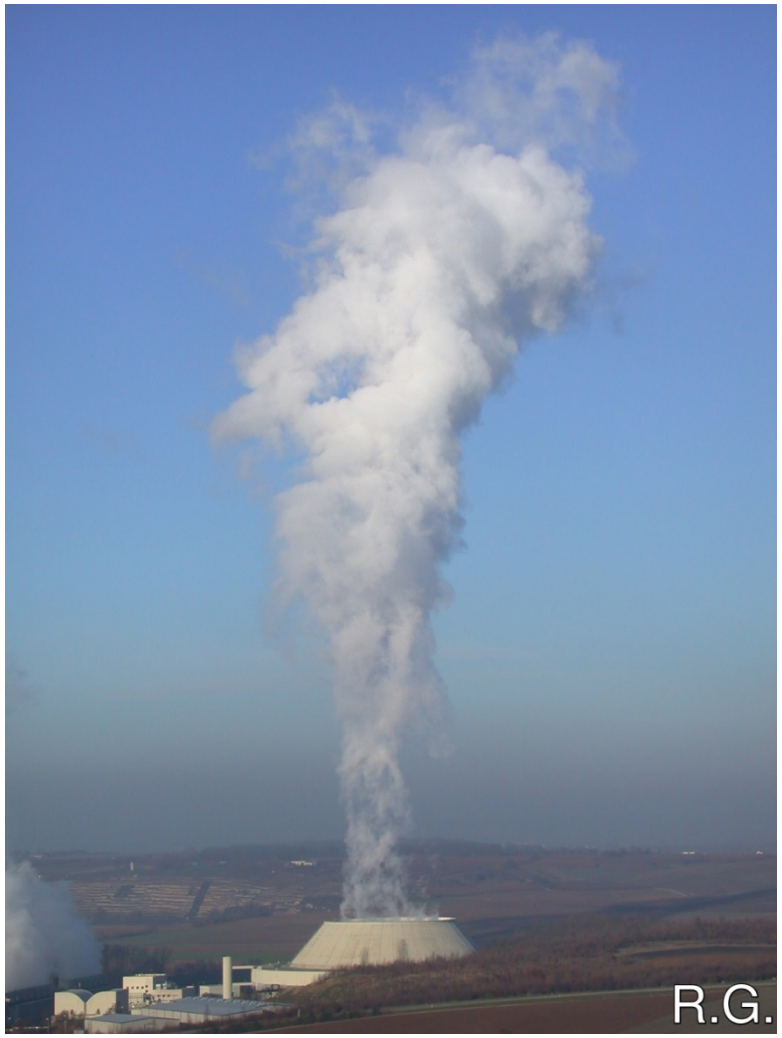

Link zum Experiment:

https://www.didaktikonline.physik.uni-muenchen.de/EP2_W_Video/6-2-Kuehlturm 3Kurz-1.m4v

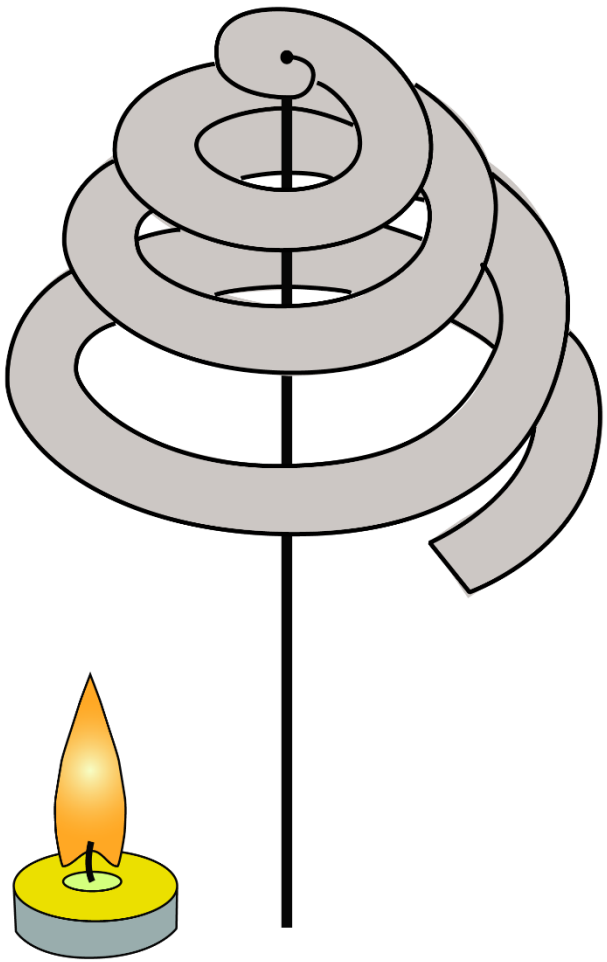

Link zum Experiment:

https://www.didaktikonline.physik.uni-muenchen.de/EP2_W_Video/6-2-1Konvektion-Spirale-1.m4v

6 Wärmeübertragung
6.2 Konvektion

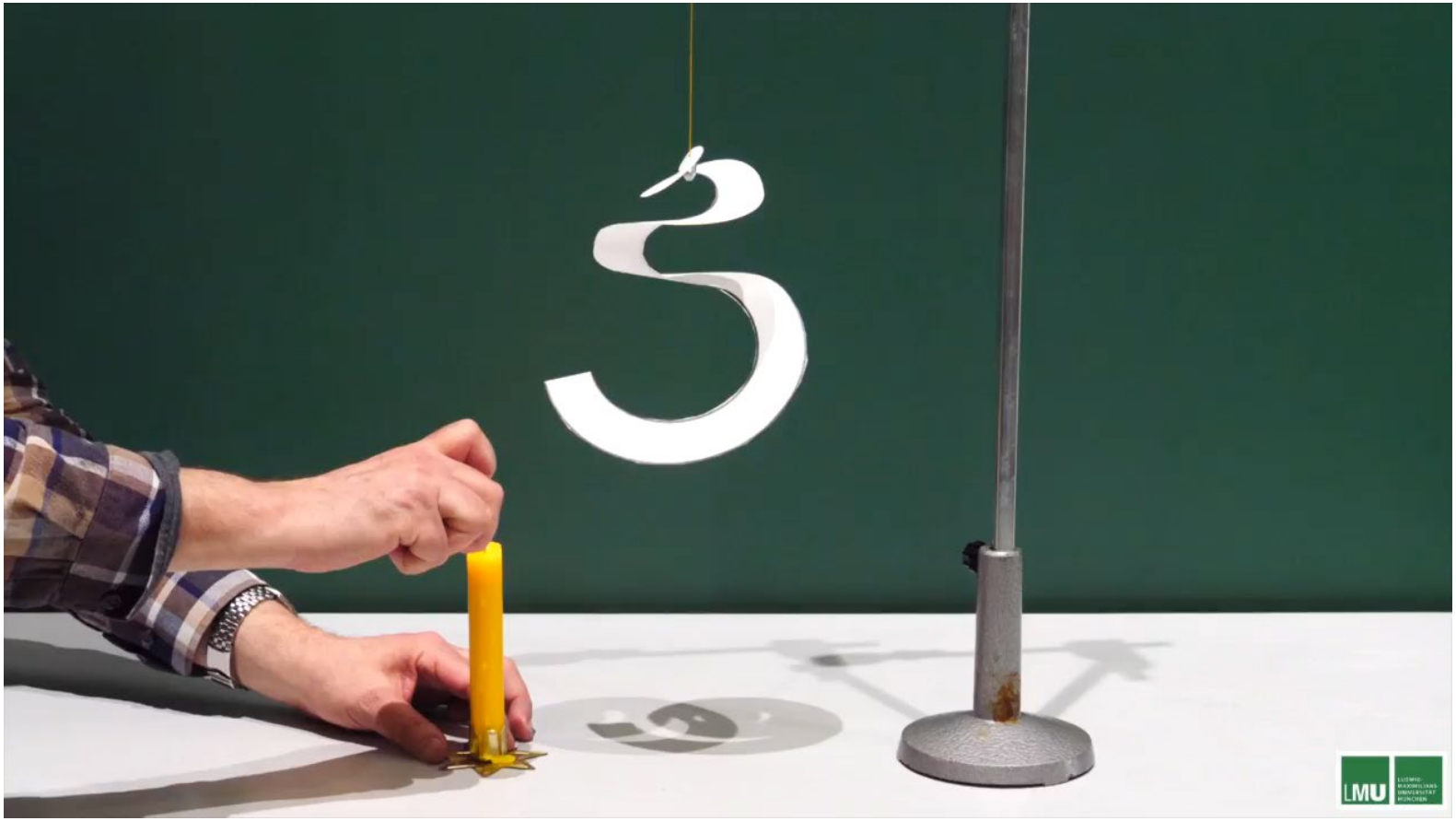

Konvektion – Wärme mit Stofftransport

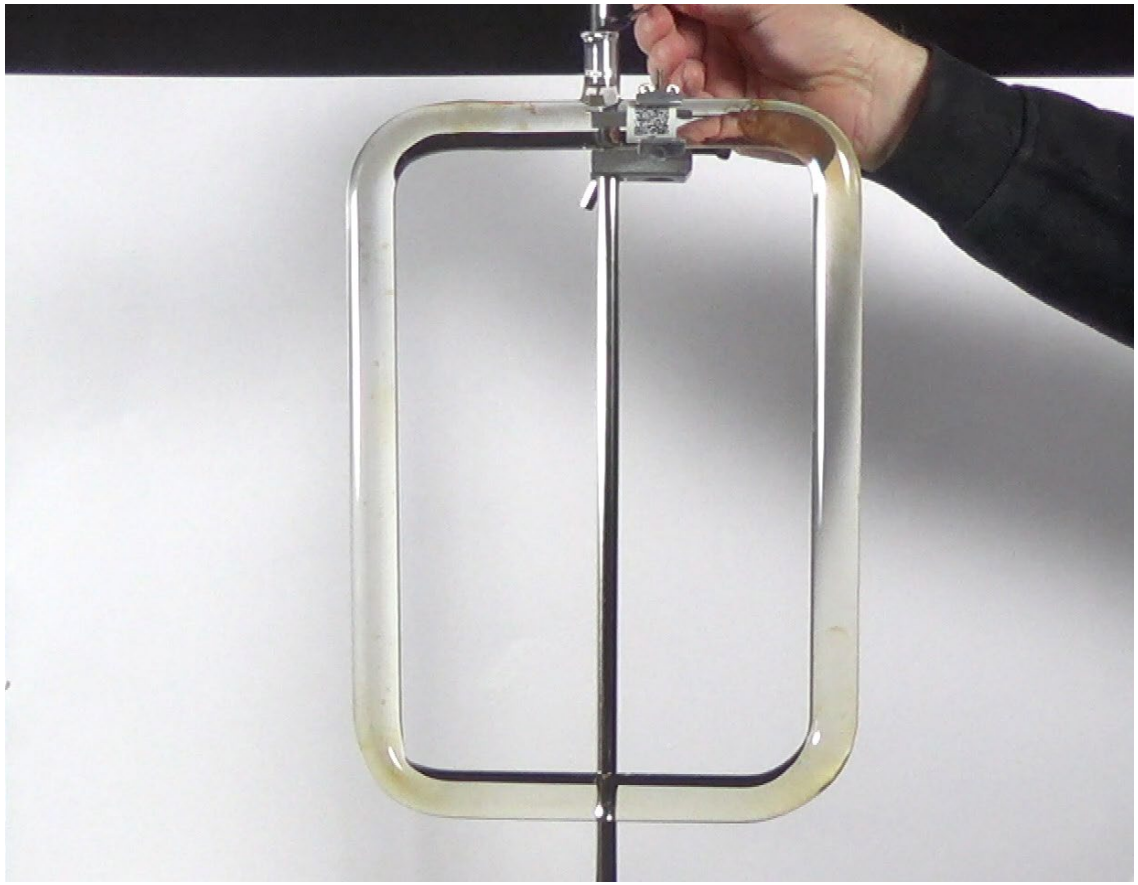

Link zum Experiment:

https://www.didaktikonline.physik.uni-muenchen.de/EP2_W_Video/6-2-2Konvektion-Stroemung-1.m4v

6 Wärmeübertragung
6.

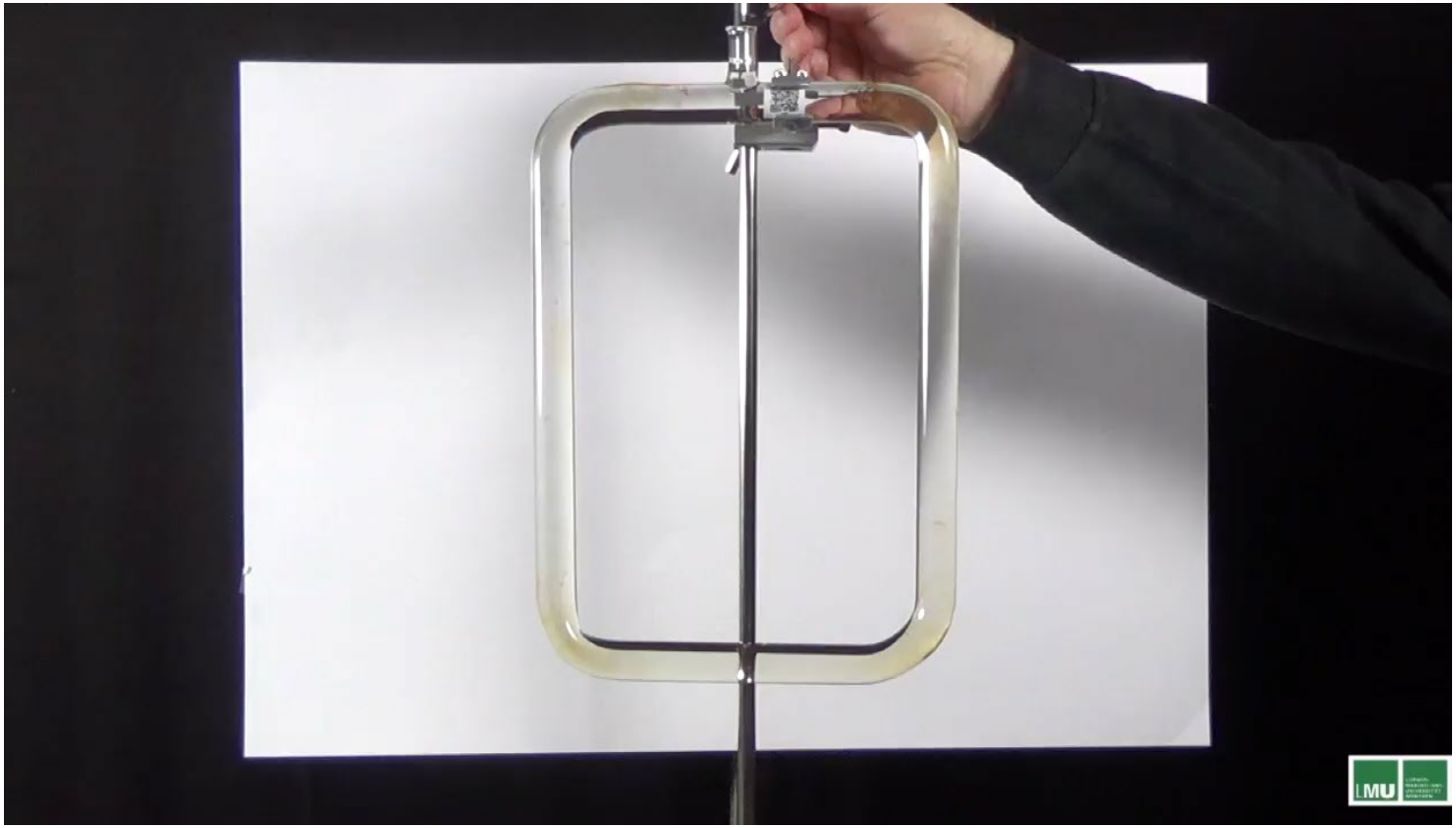

1 Wärmeleitung

Konvektion – Wärme mit Stofftransport

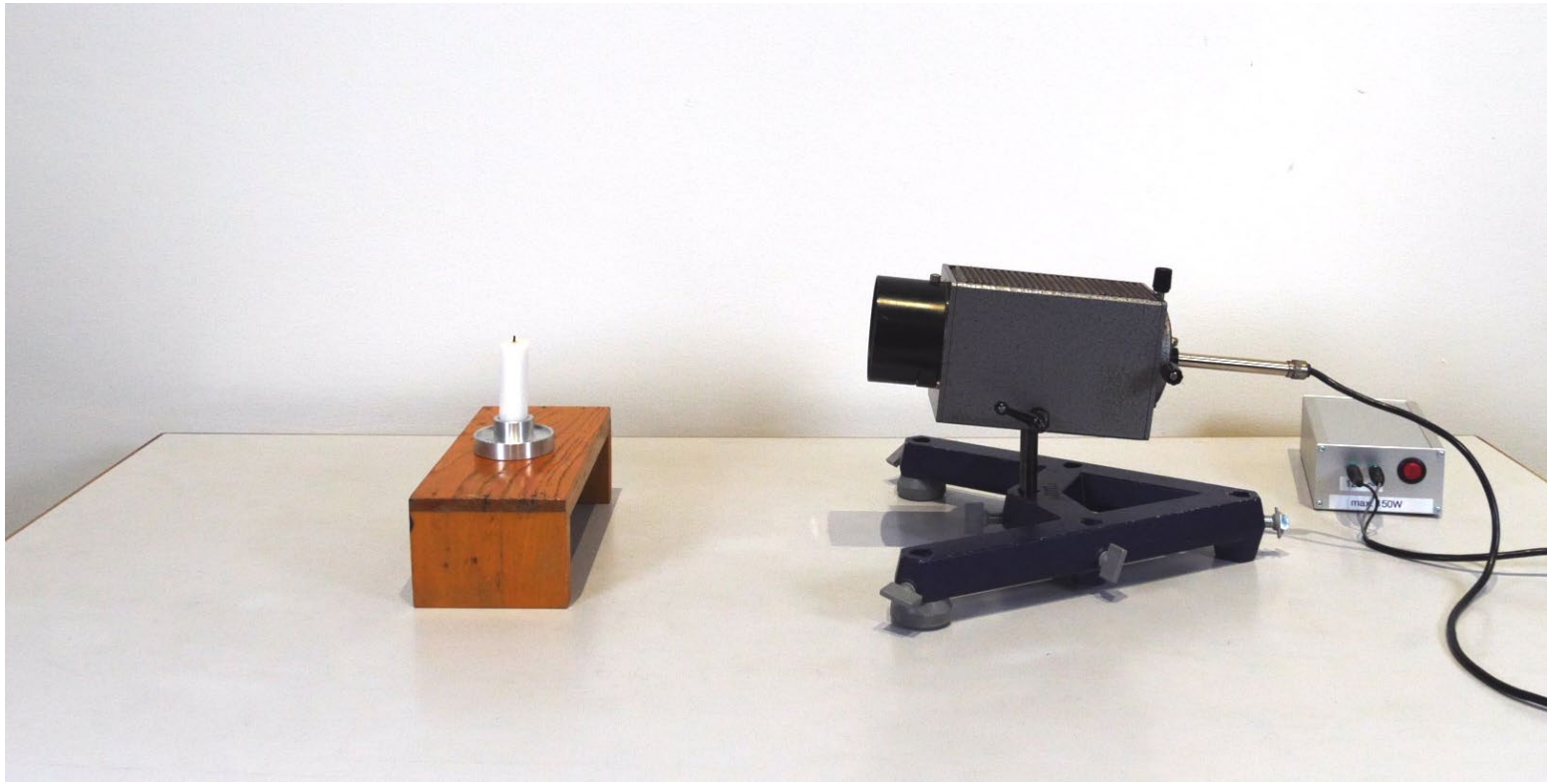

Link zum Experiment:

https://www.didaktikonline.physik.uni-muenchen.de/EP2_W_Video/6-2-5Konvektion-Schlieren-1.m4v

Konvektion – Wärme mit Stofftransport

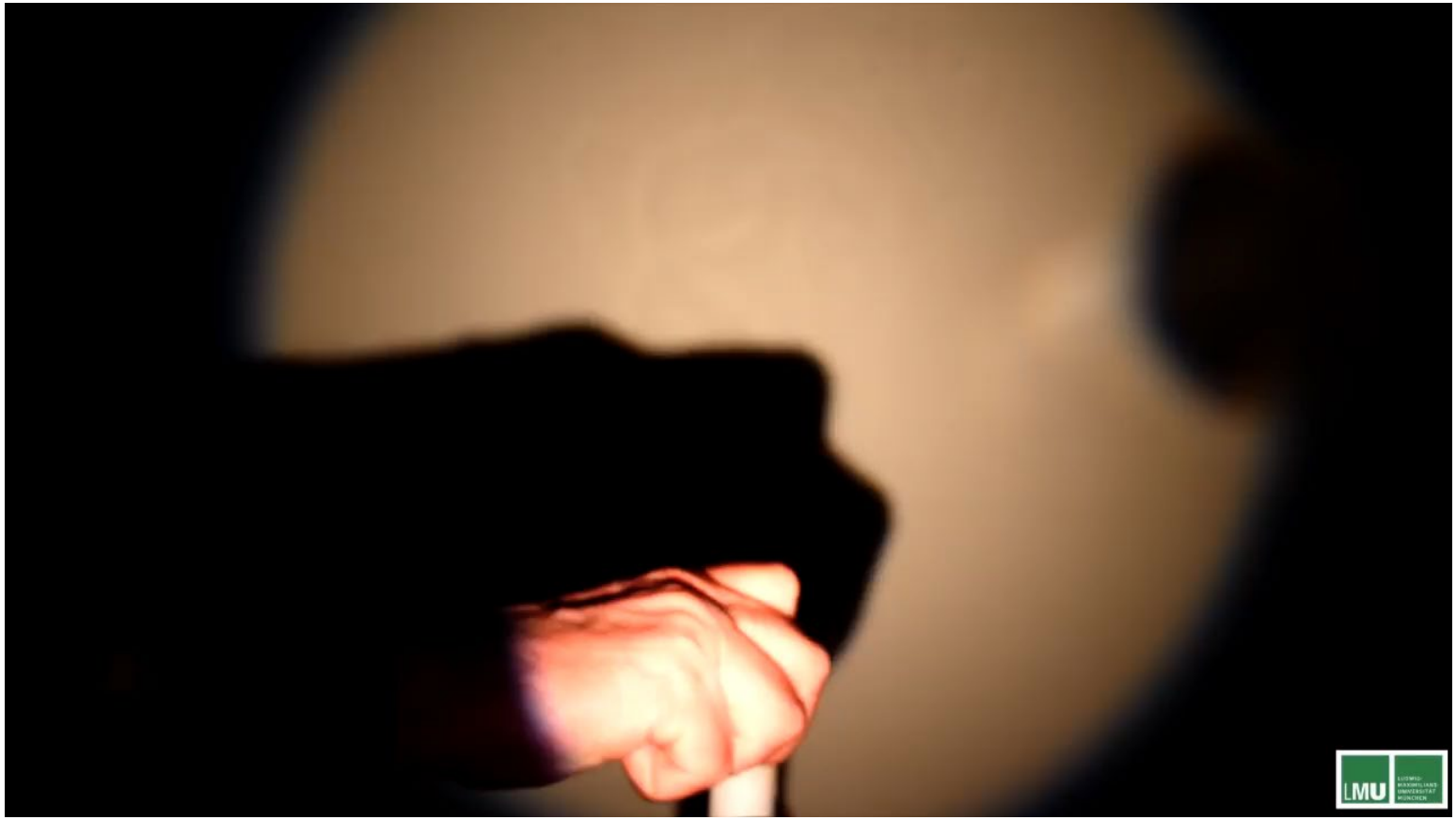

Konvektion – Wärme mit Stofftransport

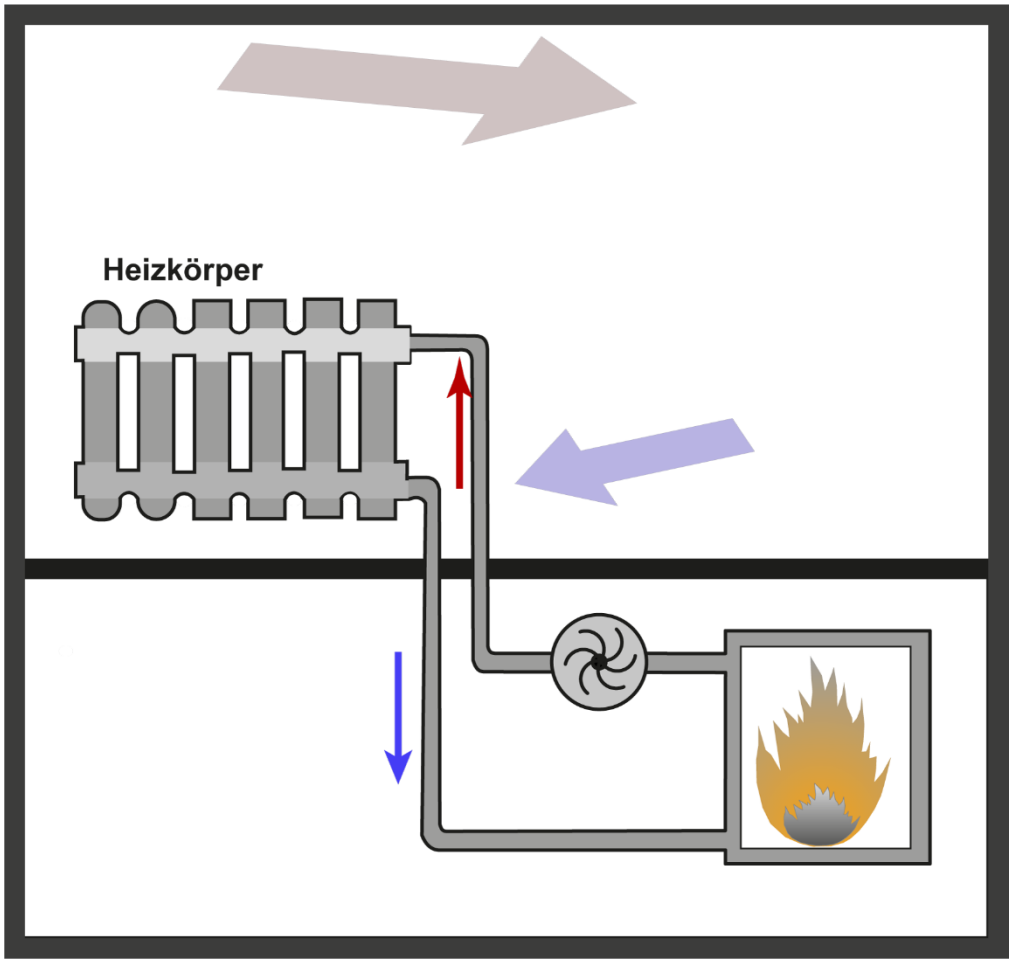

Konvektion – Wärme mit Stofftransport

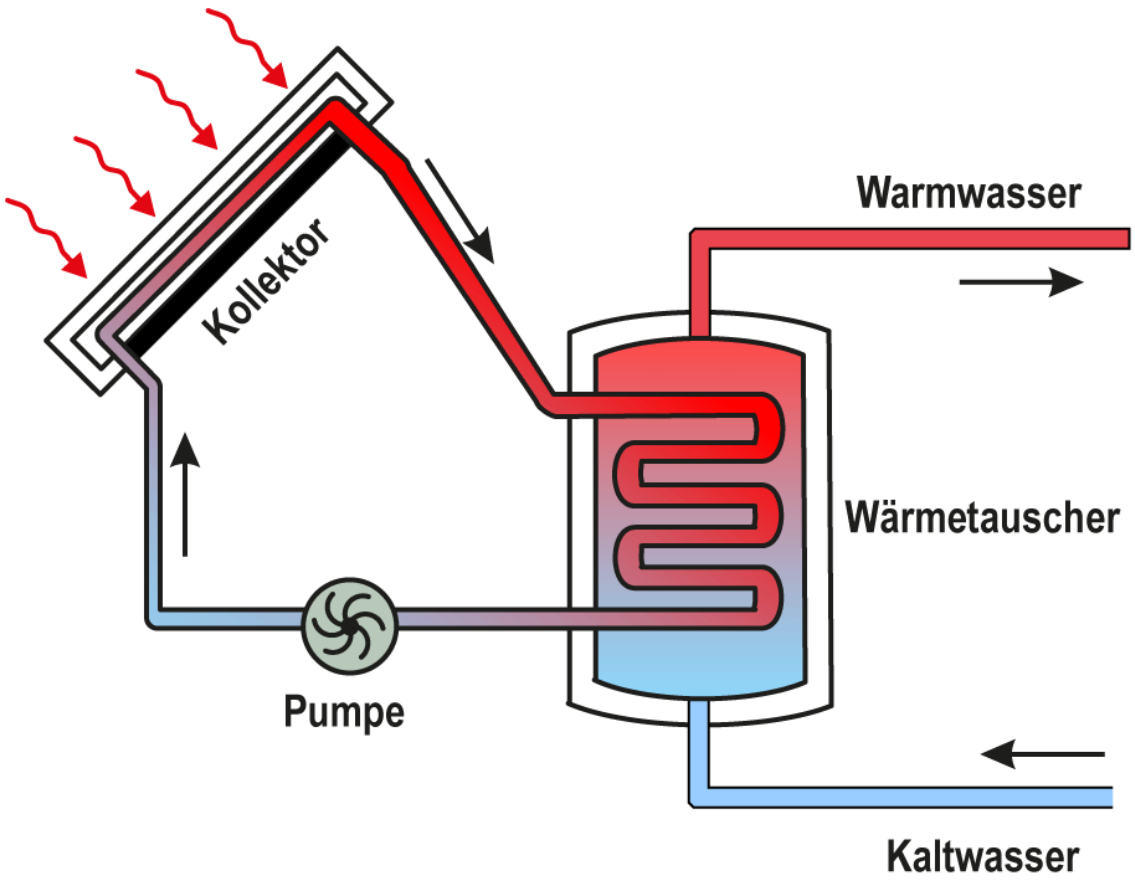

Konvektion – Wärme mit Stofftransport

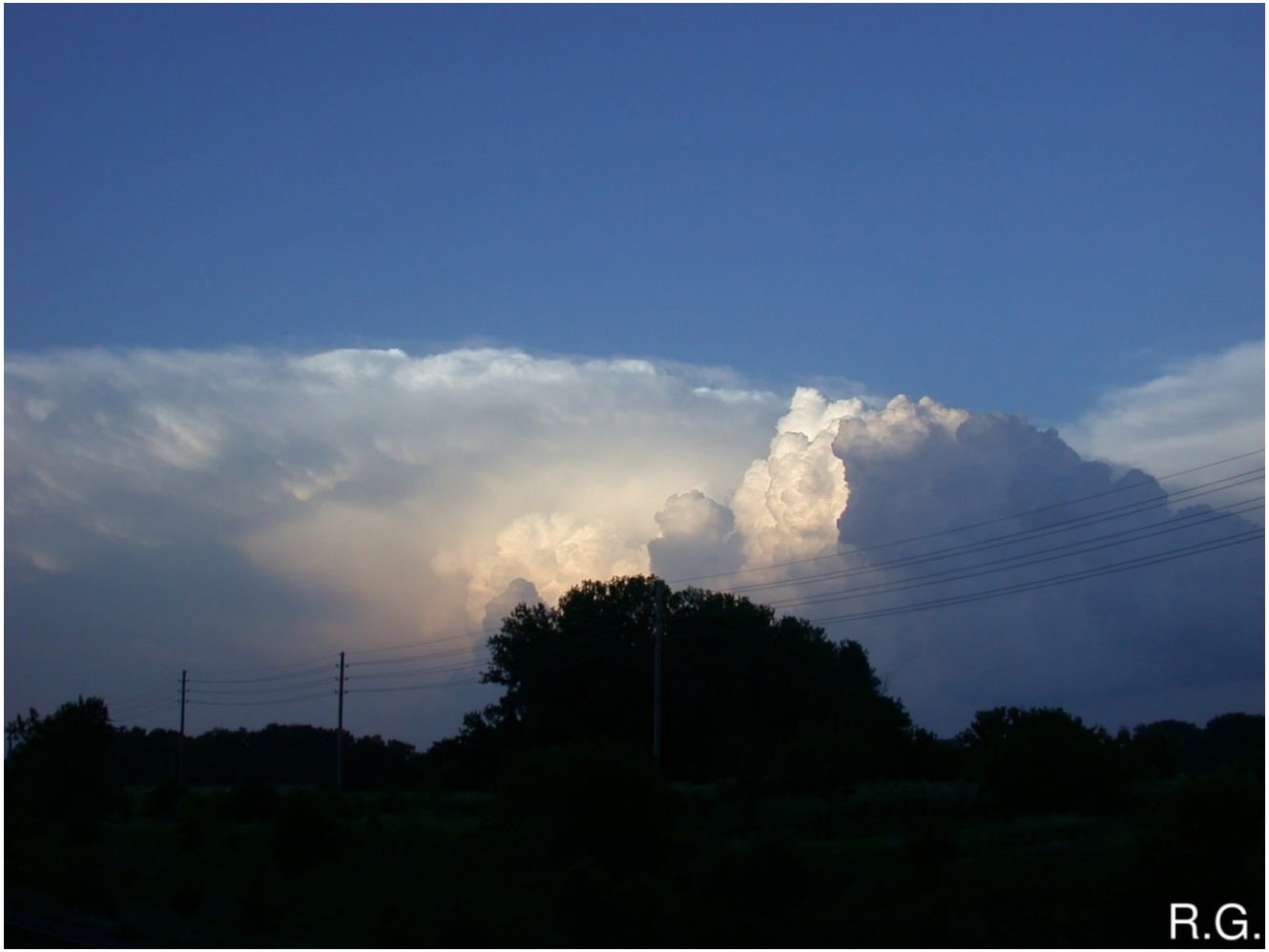

Konvektion – Wärme mit Stofftransport

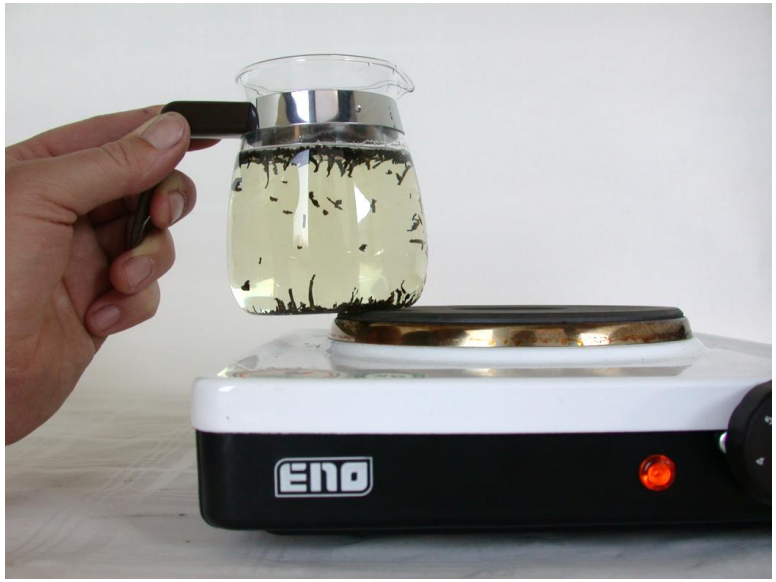

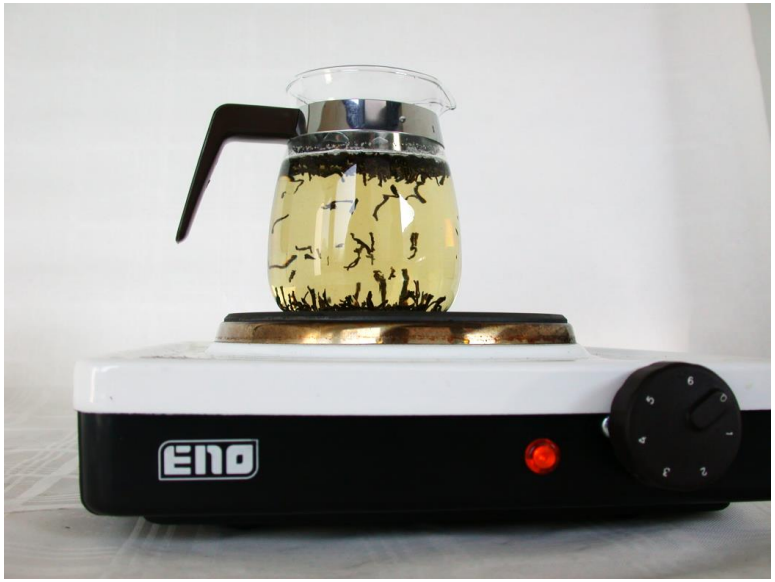

ohne Wärmeleiter

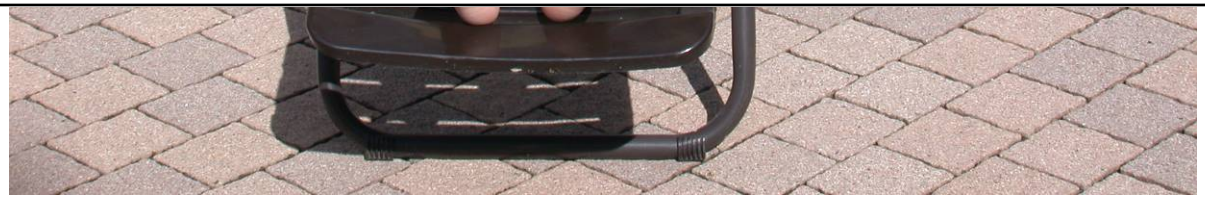

"Energie tanken" beim Sonnenbaden

Strahlungsenergie

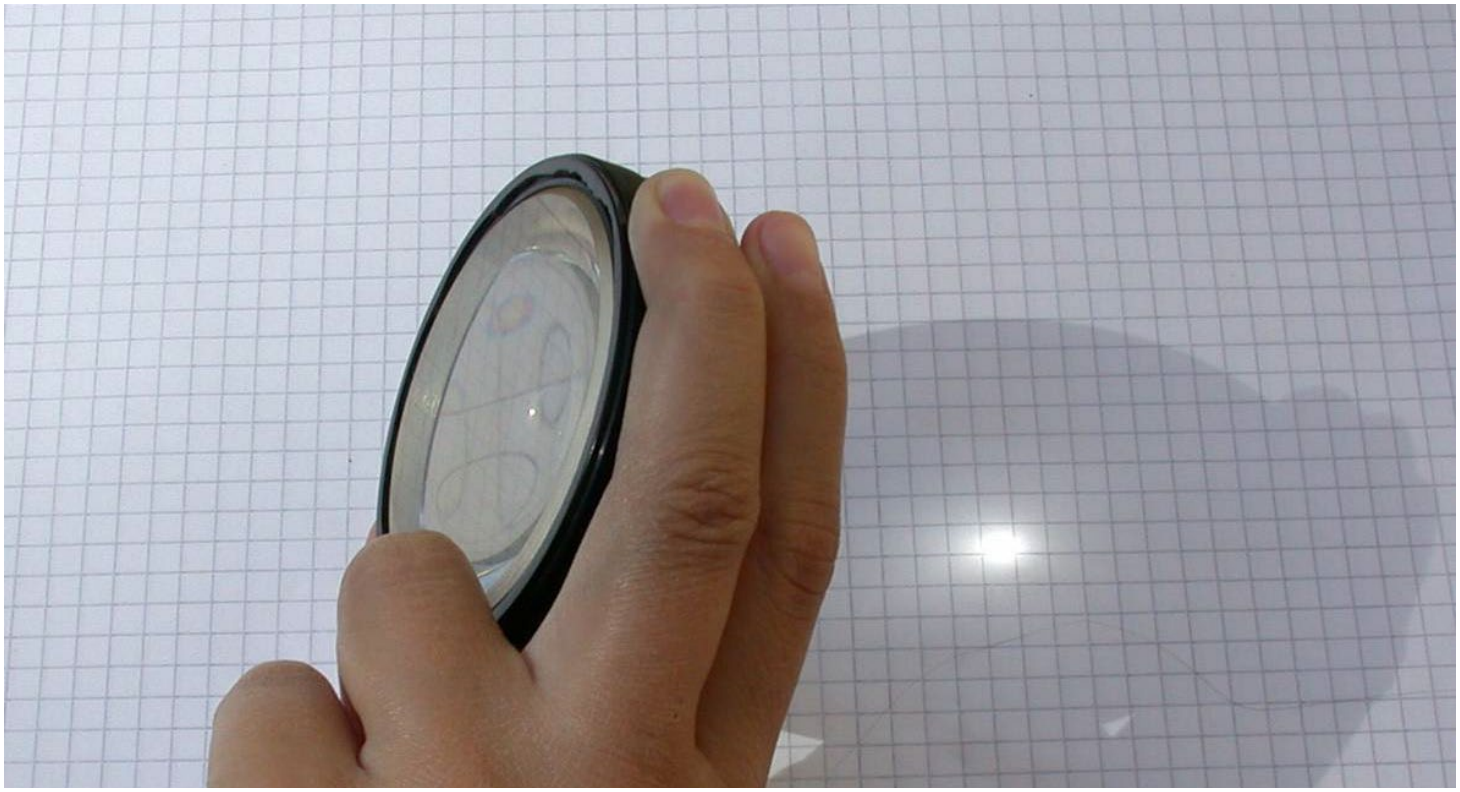

Mit einem Brennglas lassen sich sogar Gegenstände entzünden

Wärmetransport durch Strahlung

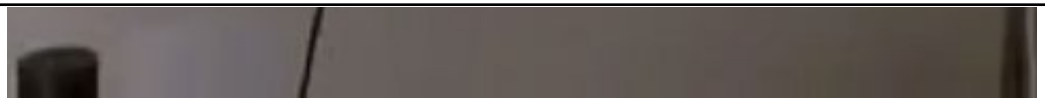

Link zum Experiment:

https://www.didaktikonline.physik.uni-muenchen.de/EP2_W_Video/6-3-1T16reflexion-1.m4v

6 Wärmeübertragung
6.3 Wärmestrahlung

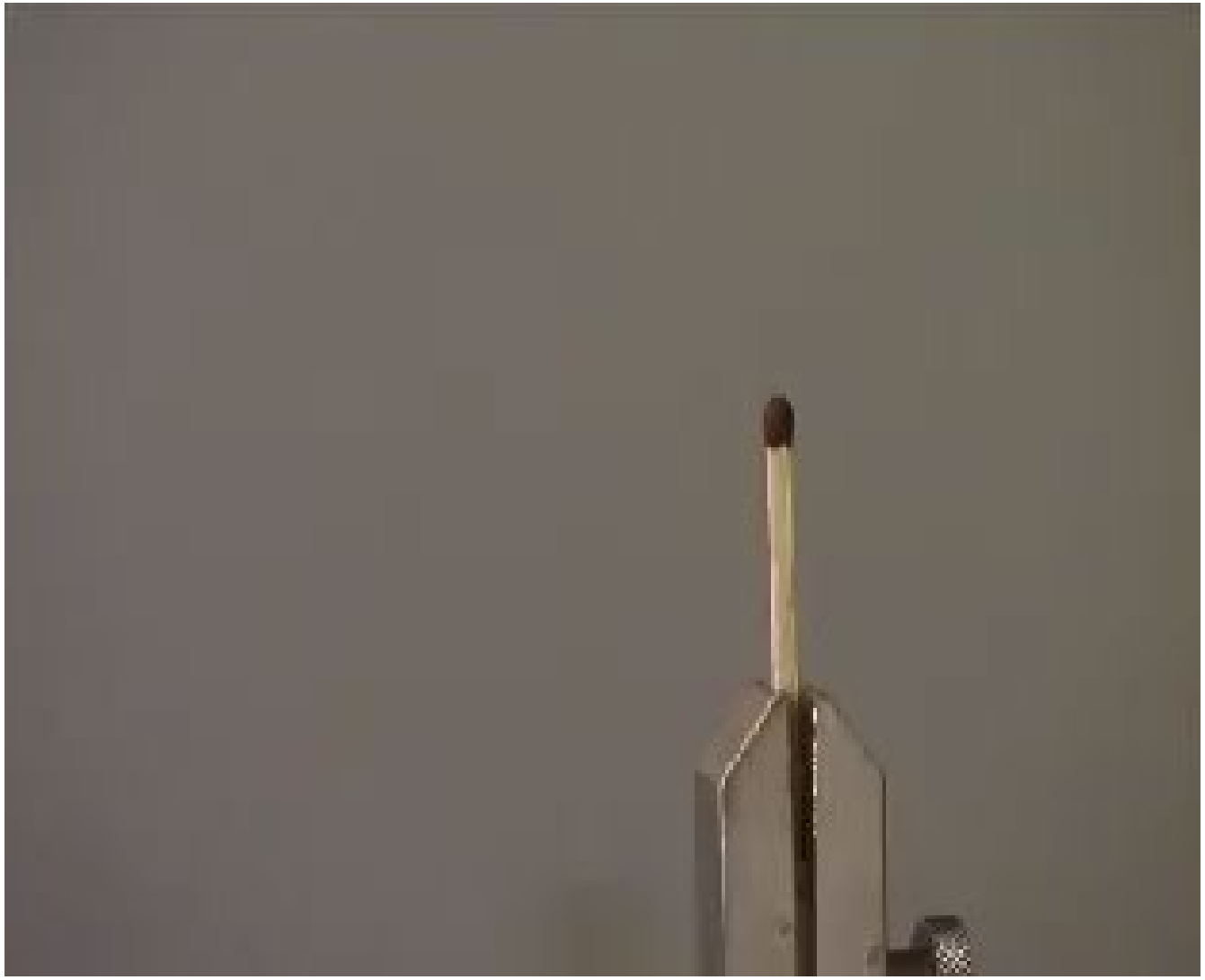

Strahlungsenergie

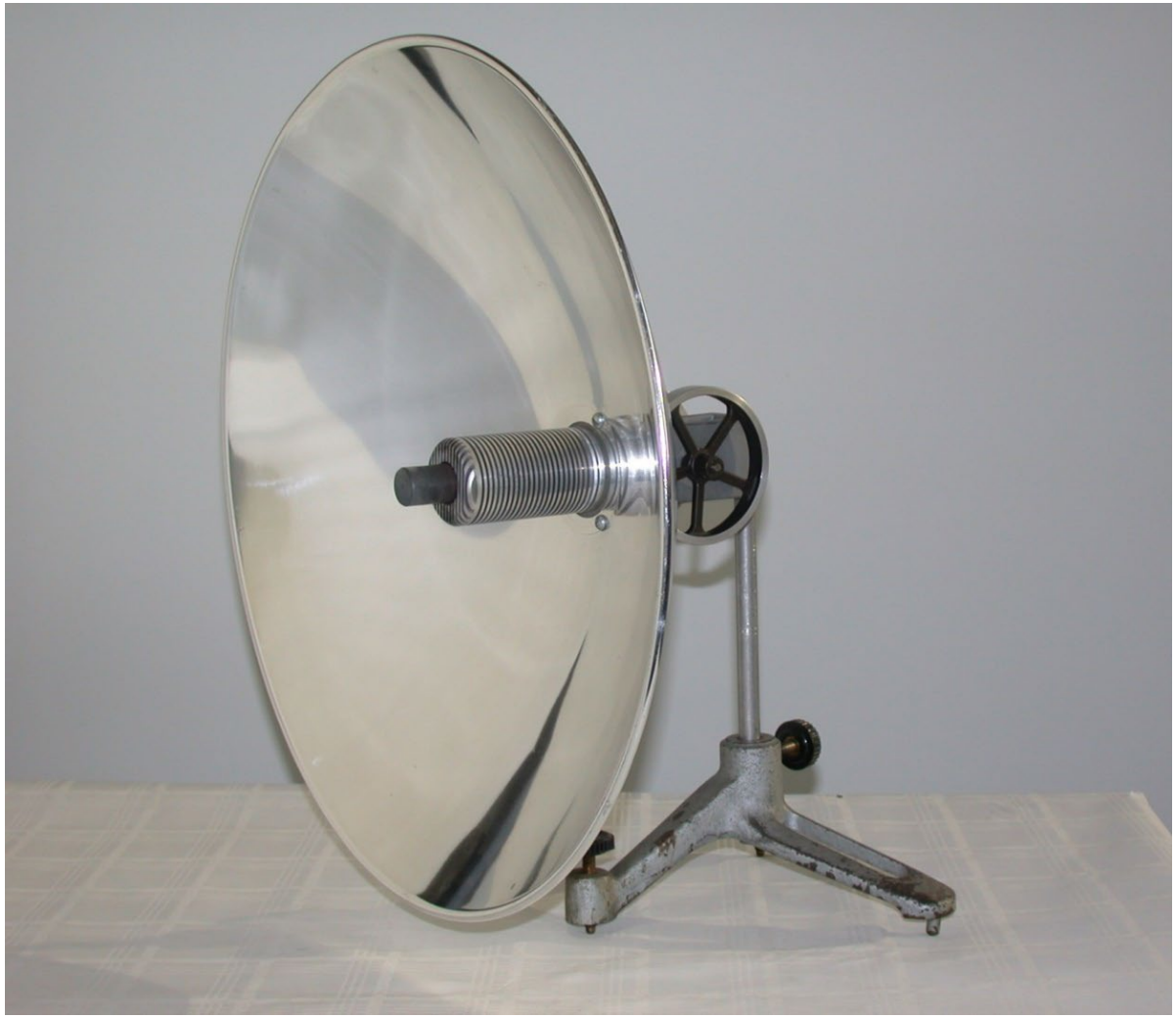

Wärmestrahlung

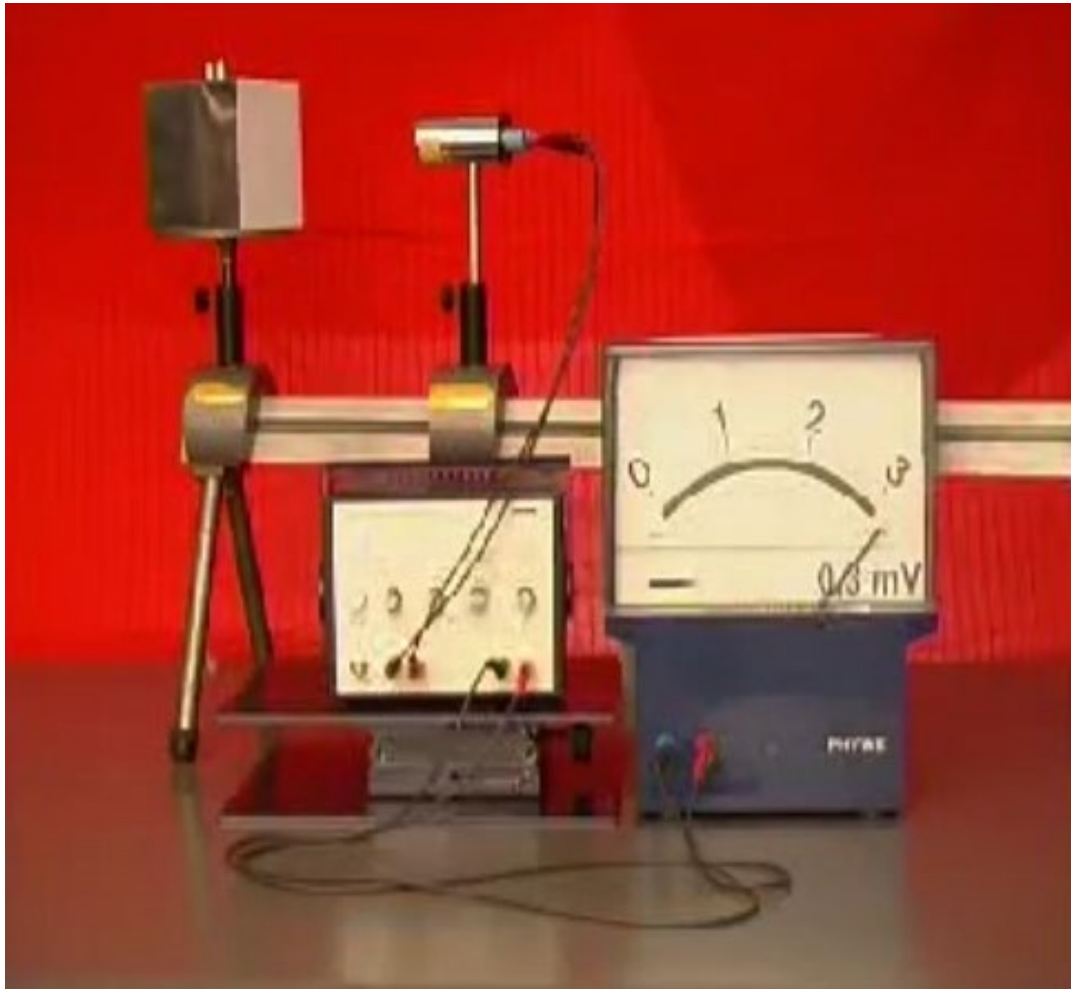

Link zum Experiment:

https://www.didaktikonline.physik.uni-muenchen.de/EP2_W_Video/6-3-2T14emission-1.m4v

6 Wärmeübertragung
6.3 Wärmestrahlung

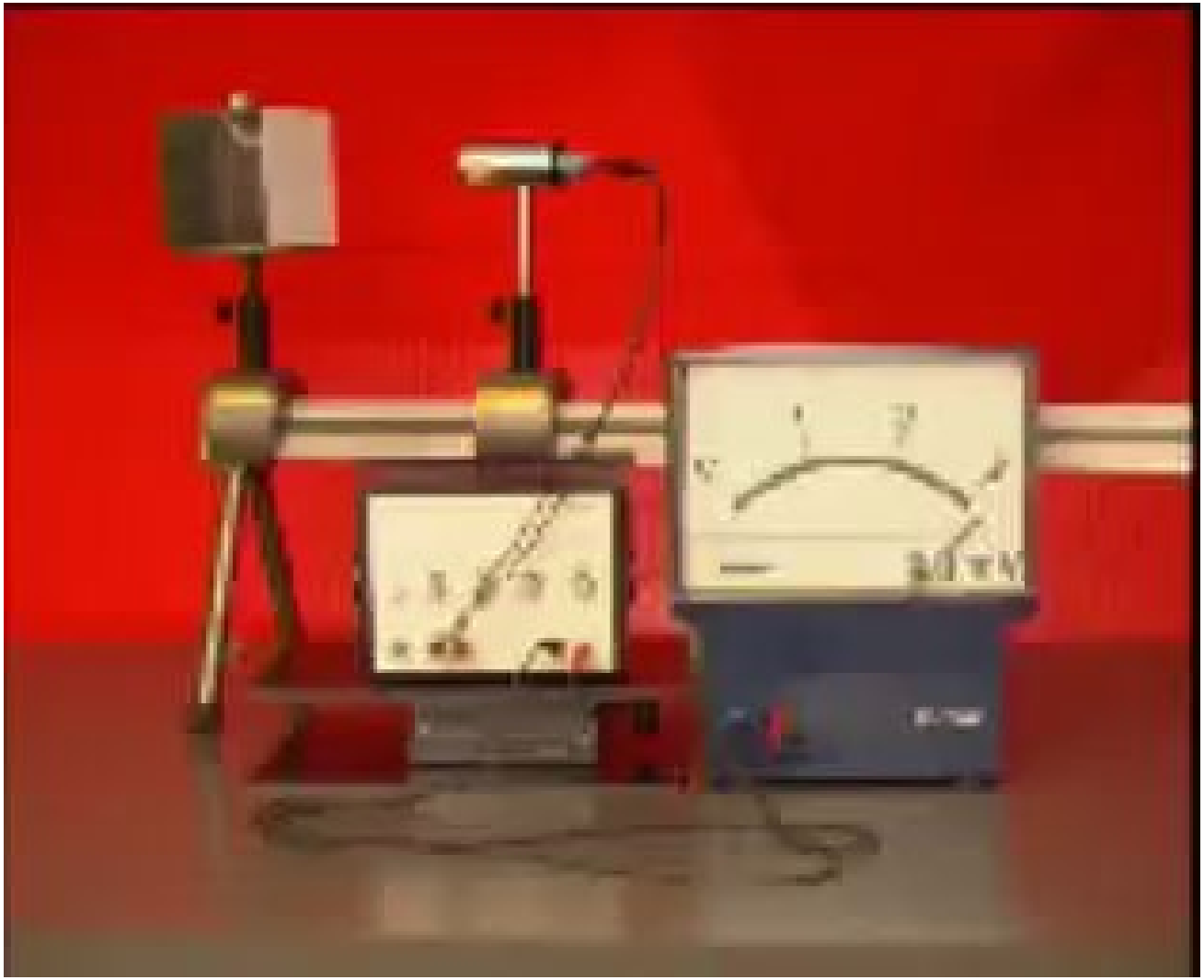

Wärmestrahlung

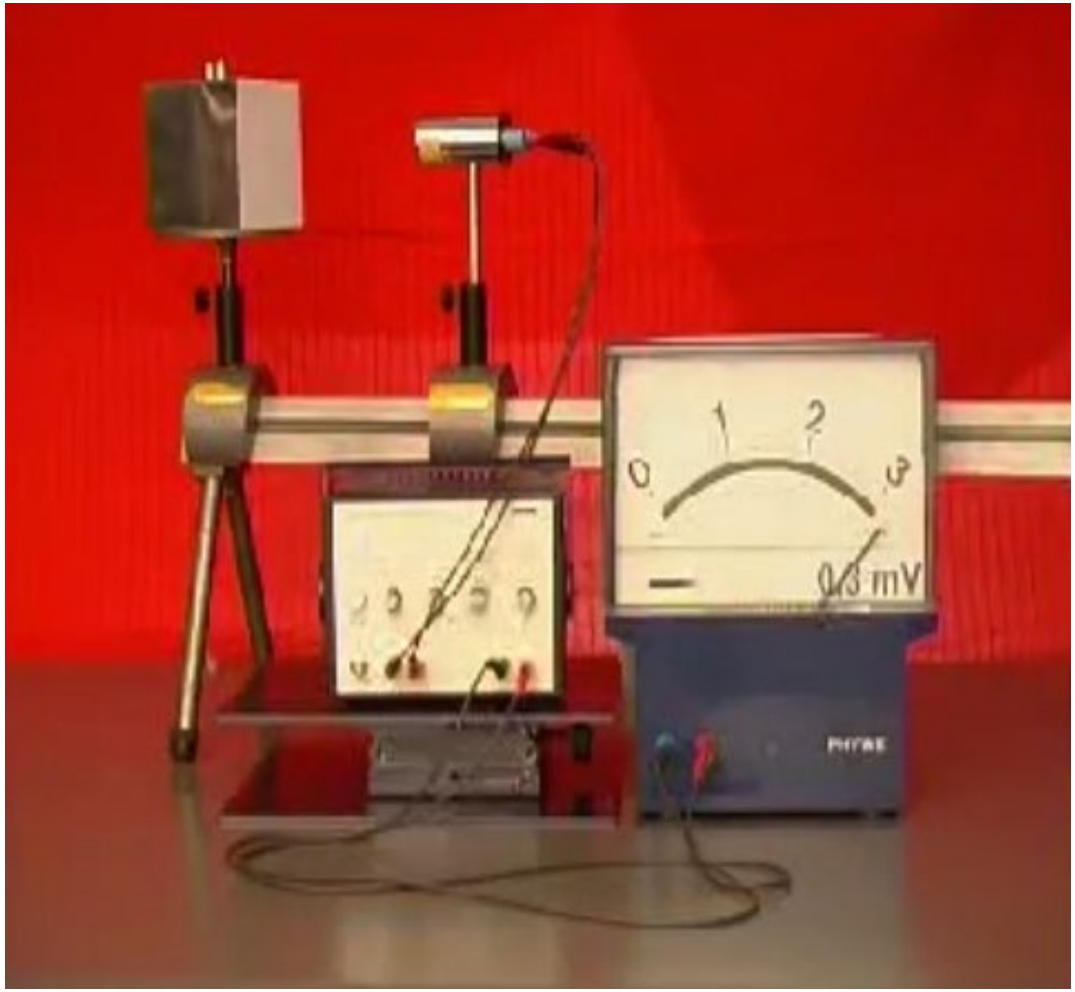

Link zum Experiment:

https://www.didaktikonline.physik.uni-muenchen.de/EP2_W_Video/6-3-2T14emission-1.m4v

Wärmestrahlung ist temperaturabhängig

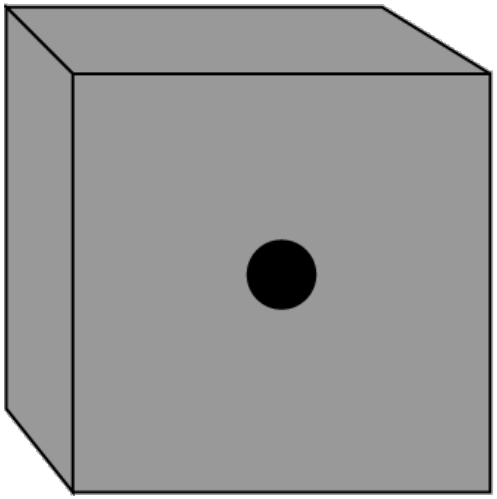

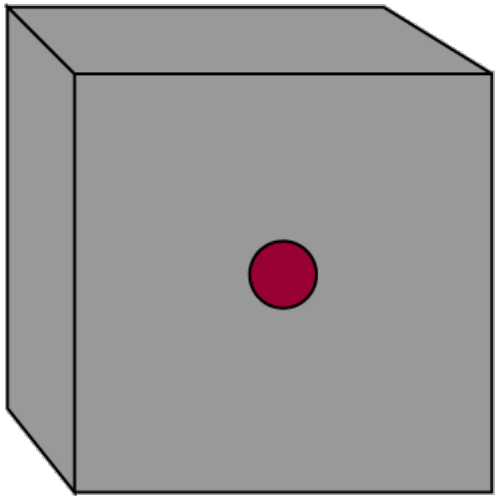

Mit zunehmender Temperatur wird die Strahlung immer besser sichtbar und intensiver.

Wärmestrahlung ist temperaturabhängig

Mit zunehmender Temperatur wird die Strahlung immer besser sichtbar und intensiver.

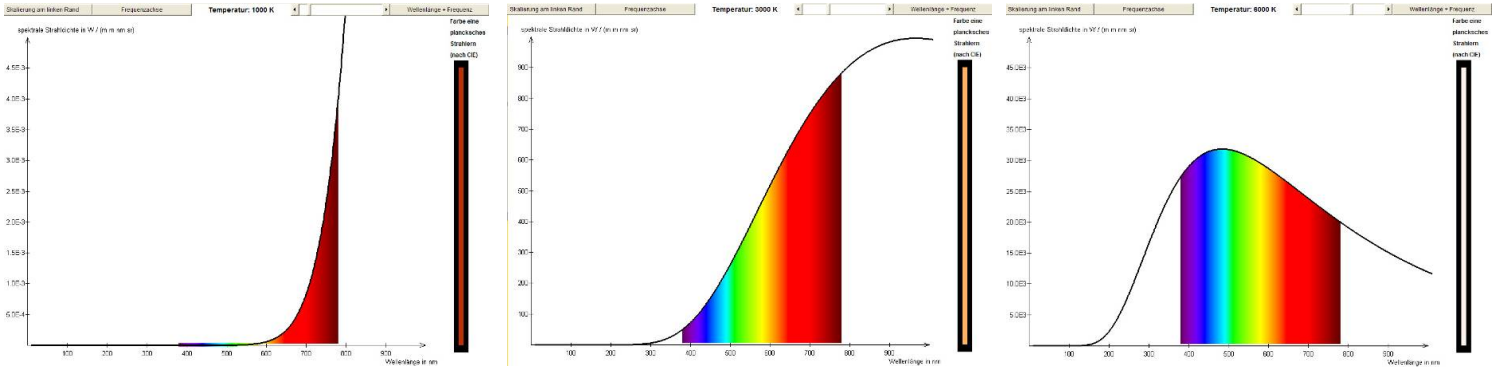

Die Sonnenoberfläche (fast 6000 K) strahlt optimal im sichtbaren Bereich.

1000 K	3000 K	6000 K
Intensität * 1000000	Intensität * 1000	Intensität * 1

Die Planck'sche Strahlungsformel für Wellenlängen

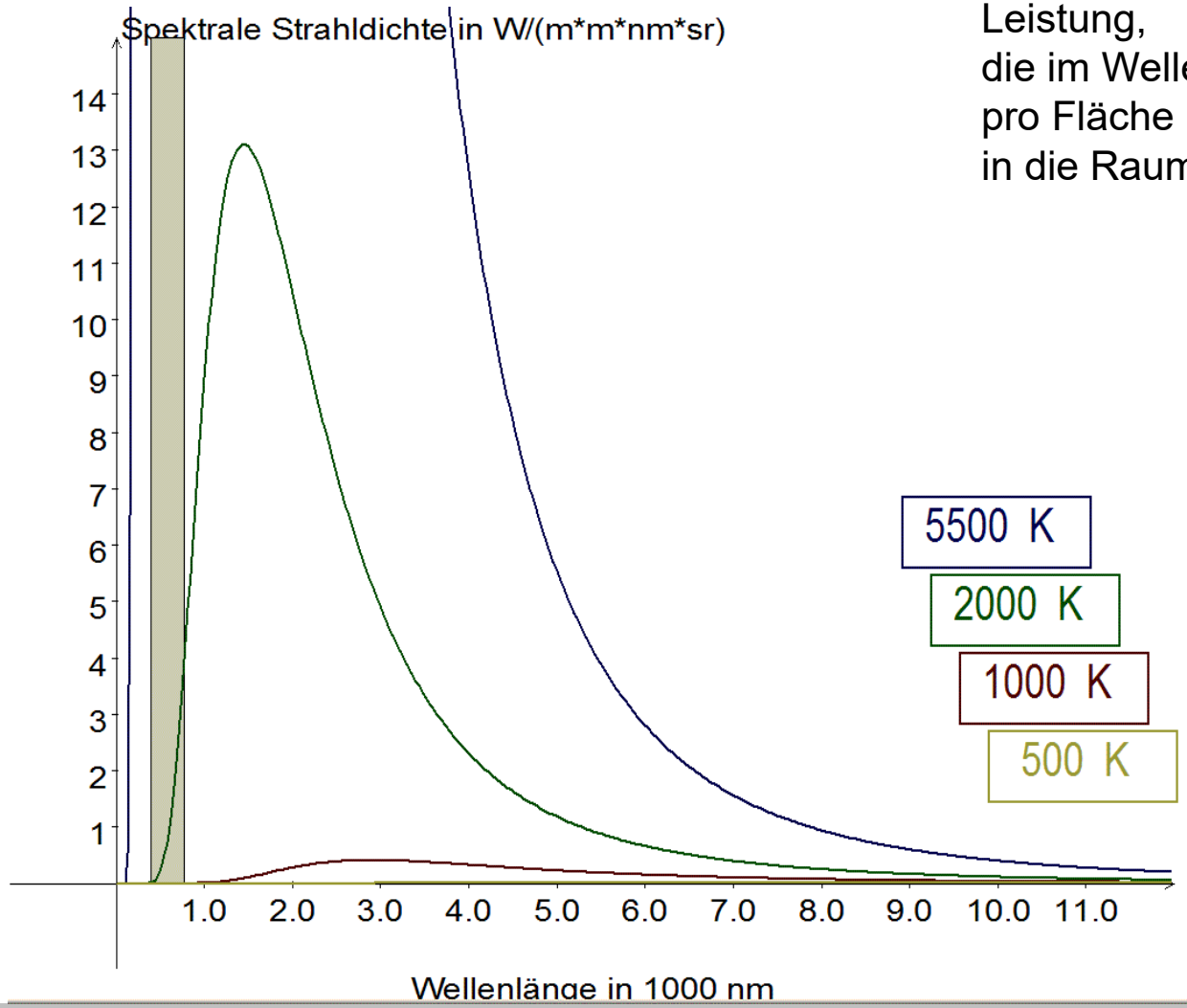

Leistung,
die im Wellenlängenbereich dλ um λ
pro Fläche
in die Raumwinkeleinheit abgestrahlt wird.

$$S_\lambda = \frac{2hc_0^{\,2}}{\lambda^5} \cdot \frac{1}{e^{hc_0/\lambda kT} - 1}$$

Die Planck'sche Strahlungsformel für Wellenlängen

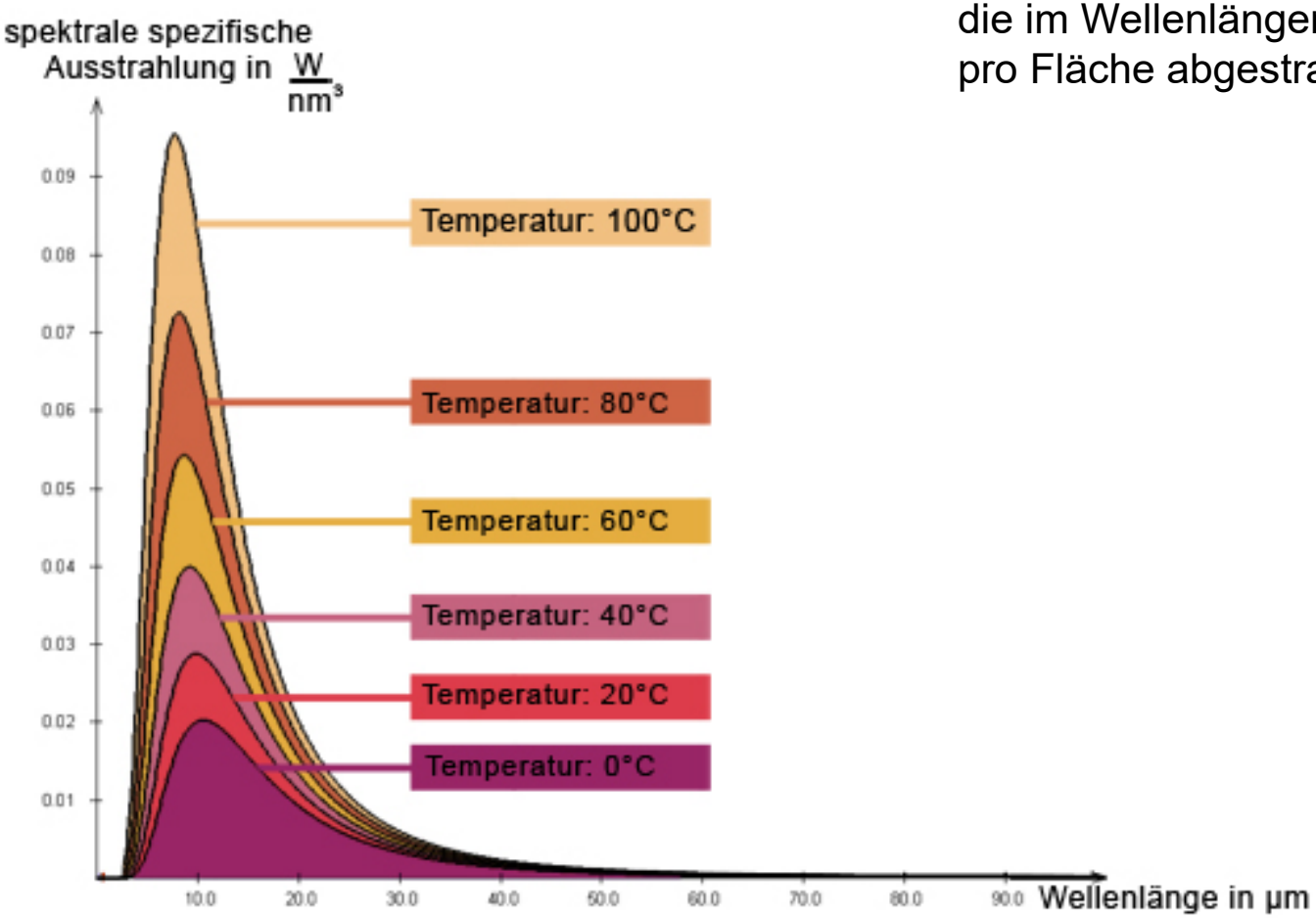

Leistung,
die im Wellenlängenbereich dλ um λ
pro Fläche abgestrahlt wird.

Die Planck'sche Strahlungsformel und das Stefan-Boltzmann-Gesetz

$$S_f = \frac{2hf^3}{{c_0}^2} \cdot \frac{1}{e^{hf/kT} - 1}$$

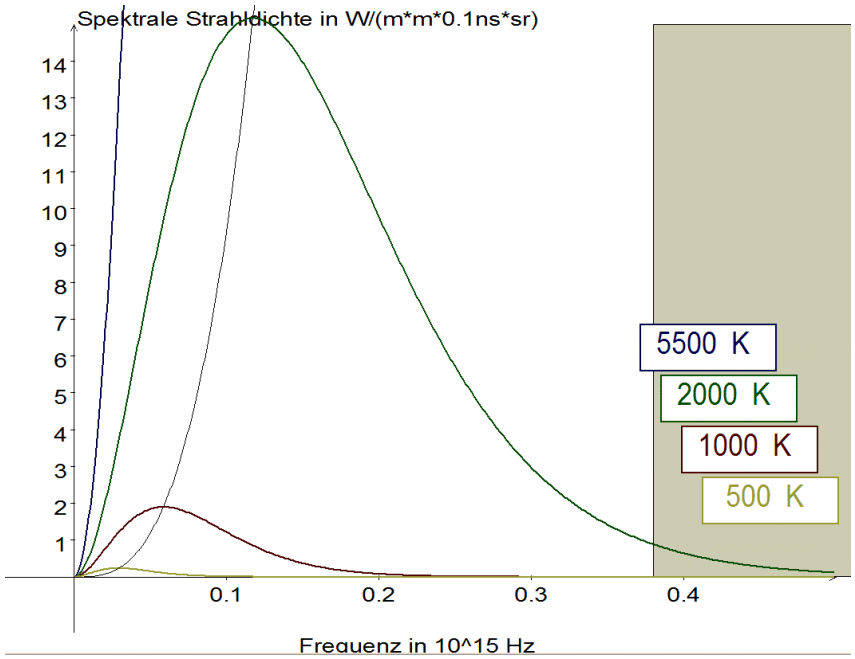

Die Gesamtenergie,
und damit das Stefan-Boltzmann-Gesetz
ergibt sich durch Integration
über alle Frequenzen und den vollen Raumwinkel:

$$P = \sigma \cdot A \cdot T^4$$

Stefan-Boltzmann-Gesetz:

$$P = \varepsilon \cdot \sigma \cdot A \cdot T^4$$

$$\sigma = 5{,}67 \cdot 10^{-8}\ \mathrm{W\ m^{-2}\ K^{-4}}$$

A) Vergleichen Sie die Gesamtstrahlung eines Körpers bei 0 °C und 100 °C .

B) Wie viel Energie strahlt die Seite eines Stahlwürfels (Seitenlänge 10 cm) bei einer Temperatur von 400 °C (ε = 0,97) in einer Sekunde ab?

Das Wien'sches Verschiebungsgesetz

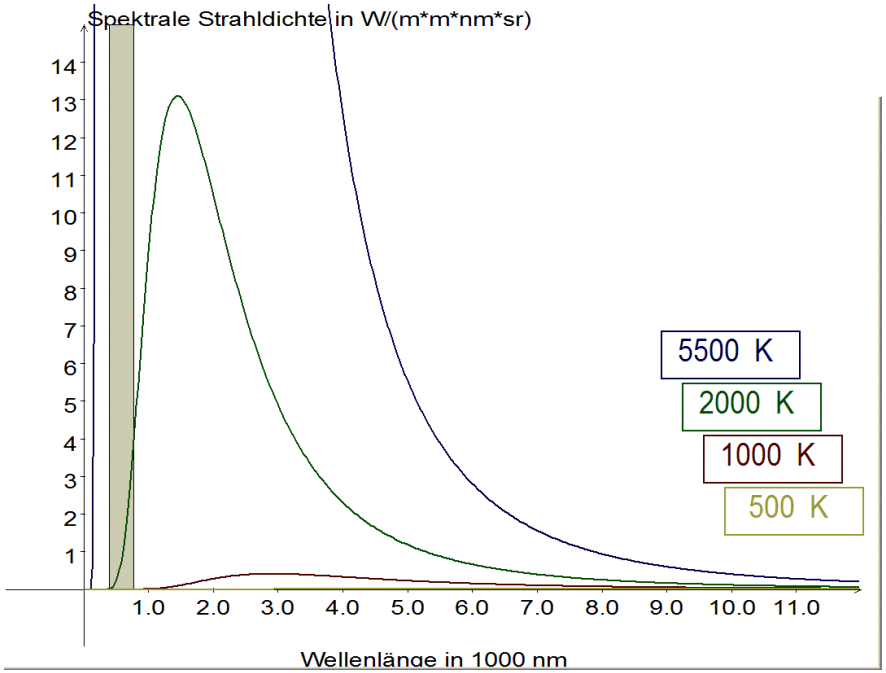

Die Wellenlänge l_{max},
bei der die Intensität der emittierten Strahlung
ein Maximum hat, verschiebt sich
mit steigender Temperatur zu kürzeren Wellenlängen.

$$\lambda_m \cdot T = konst = 0,2898 \text{ cm} \cdot \text{K}$$

Zum Wien'schen Verschiebungsgesetz

- Die durchschnittliche Hauttemperatur des Menschen liegt bei ca. 33°C. Bei welcher Wellenlänge liegt bei dieser Temperatur das Strahlungsmaximum des "schwarzen Strahlers"?

- Die Temperatur an der Sonnenoberfläche beträgt etwa 5700 K.
  Bei welcher Farbe liegt das Maximum des Sonnenlichts?

Wärmestrahlung ?

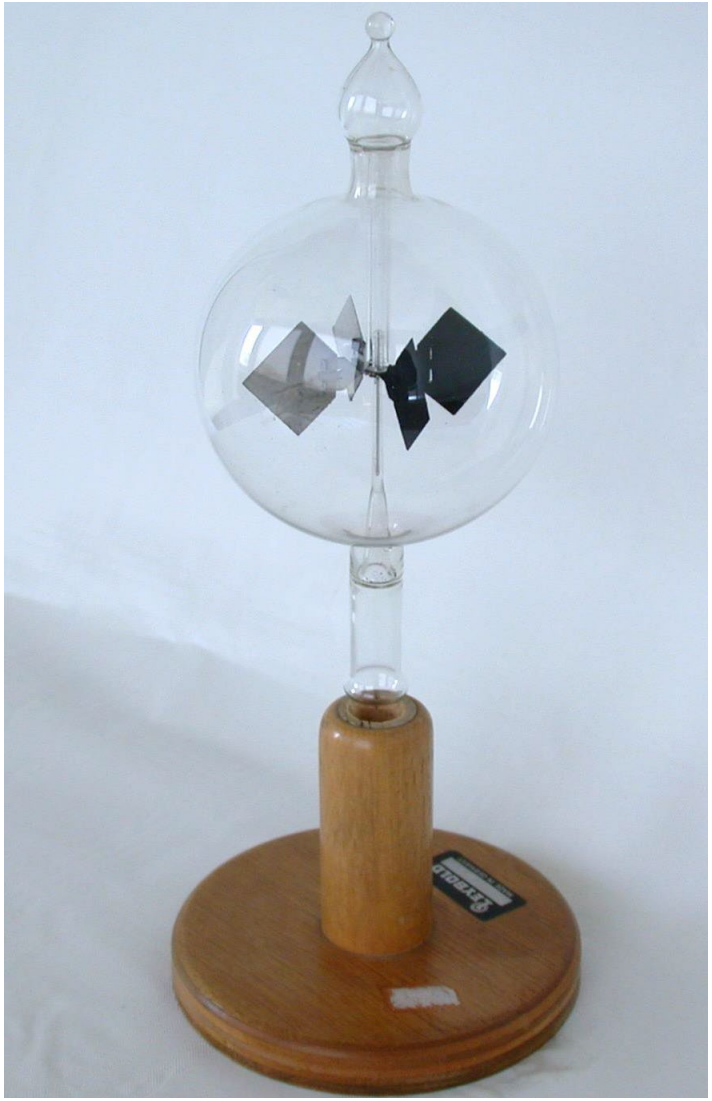

Link zum Experiment:

https://www.didaktikonline.physik.uni-muenchen.de/EP2_W_Video/6-3-5Lichtmuehle-1.m4v

Wärmestrahlung ?

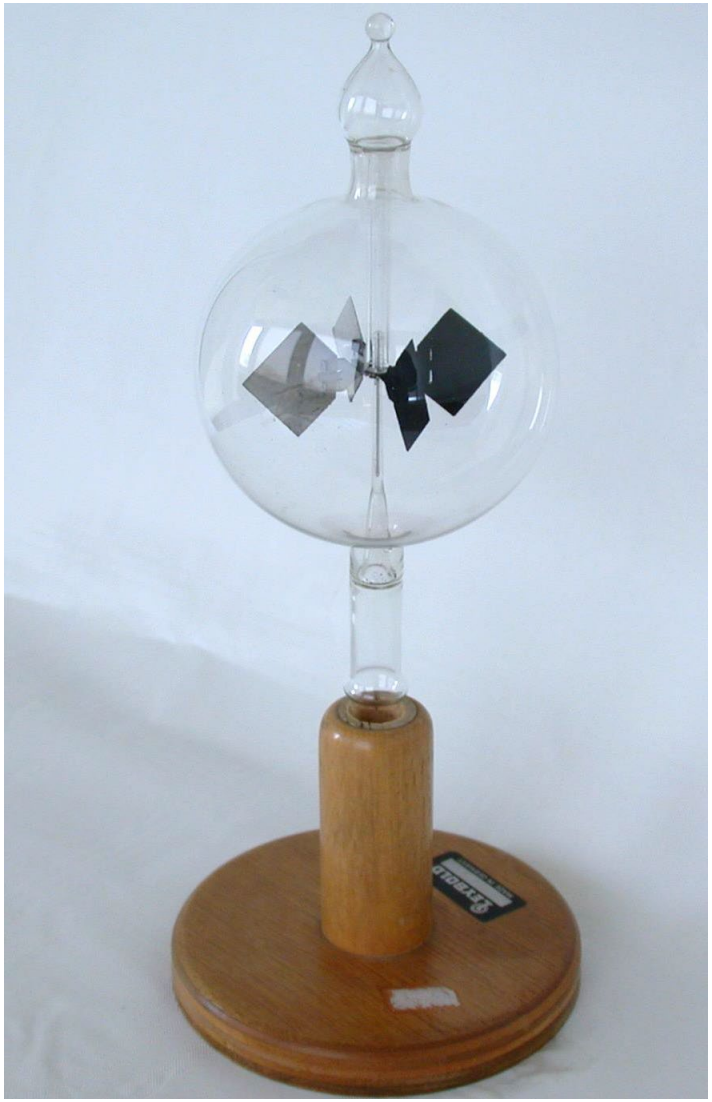

Link zum Experiment:

https://www.didaktikonline.physik.uni-muenchen.de/EP2_W_Video/6-3-5Lichtmuehle-1.m4v

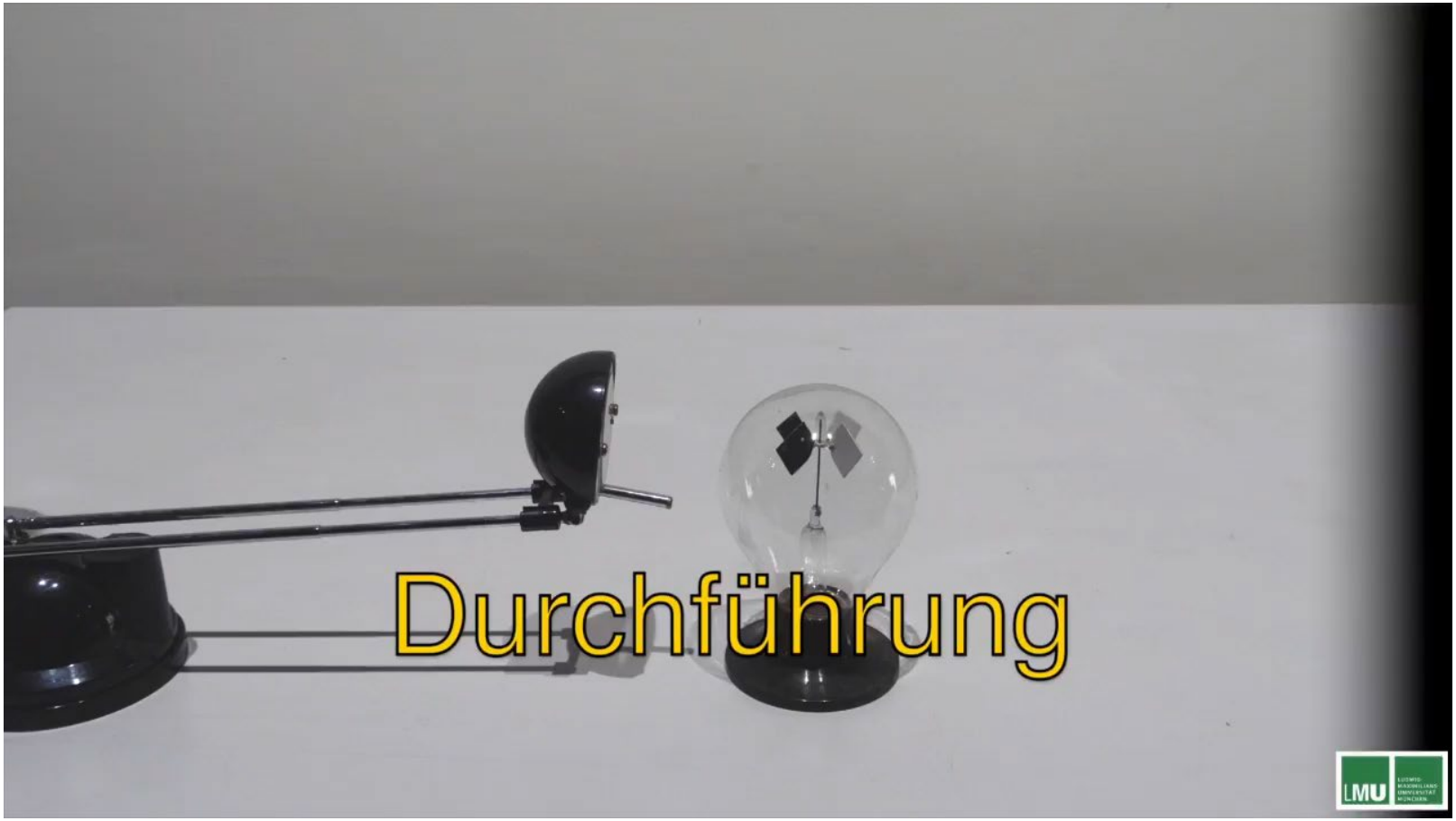
Durchführung

Thermodynamik EP2

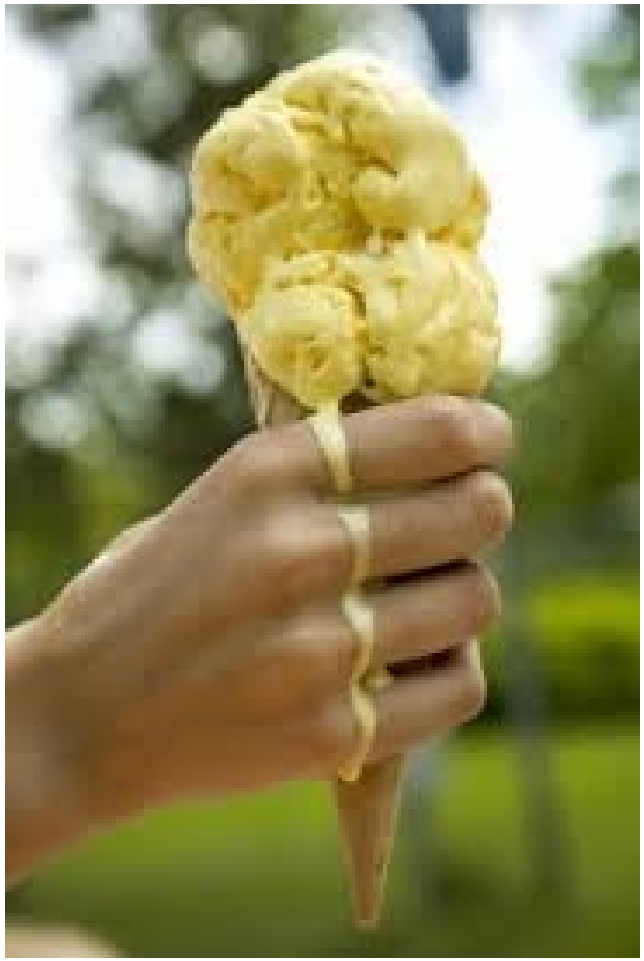